# НОМЕР КИМ

## Инструкция по выполнению работы

Работа состоит из двух частей, включающих в себя 15 заданий. Часть 1 содержит 10 заданий с кратким ответом; часть 2 содержит 5 заданий, которые необходимо выполнить на компьютере.

На выполнение работы по информатике отводится 2 часа 30 минут (150 минут). Вы можете самостоятельно определять время, которое отводите на выполнение заданий, но рекомендуемое время на выполнение заданий части 1 – 30 минут, на выполнение заданий части 2 – 2 часа (120 минут).

Ответы к заданиям 1–12 записываются в виде числа, слова, последовательности букв или цифр. Ответ запишите в поле ответа в тексте работы, а затем перенесите в бланк ответов № 1.

Результатом выполнения каждого из заданий 13–15 является отдельный файл. Формат файла, его имя и каталог для сохранения Вам сообщат организаторы экзамена.

Все бланки заполняются яркими чёрными чернилами. Допускается использование гелевой или капиллярной ручки.

При выполнении заданий можно пользоваться черновиком. **Записи в черновике, а также в тексте контрольных измерительных материалов не учитываются при оценивании работы.**

Баллы, полученные Вами за выполненные задания, суммируются. Постарайтесь выполнить как можно больше заданий и набрать наибольшее количество баллов.

После завершения работы проверьте, чтобы ответ на каждое задание в бланке ответов № 1 был записан под правильным номером.

***Желаем успеха!***

Копирование не допускается. 2021 г.

## Часть 1

***Ответами к заданиям 1–10 являются число, слово, последовательность букв или цифр. Ответы укажите сначала в тексте работы, а затем перенесите в БЛАНК ОТВЕТОВ № 1 справа от номера соответствующего задания, начиная с первой клеточки, без пробелов, запятых и других дополнительных символов. Каждый символ пишите в отдельной клеточке в соответствии с приведёнными в бланке образцами.***

**1** В одной из кодировок Unicode каждый символ кодируется 16 битами.
Вова написал текст (в нём нет лишних пробелов):

«Вздыхать и думать про себя:
Когда же чёрт возьмёт тебя!»

Ученик вычеркнул из текста одно слово. Заодно он вычеркнул ставший лишним пробел – два пробела не должны идти подряд.
При этом размер нового предложения в данной кодировке оказался на 6 байт меньше, чем размер исходного предложения. Напишите в ответе вычеркнутое слово.

Ответ: _____.

**2** От разведчика была получена следующая шифрованная радиограмма, переданная с использованием азбуки Морзе.

• – • • – – • • – – – • • – •

При передаче радиограммы было потеряно разбиение на буквы, но известно, что использовались только следующие буквы.

| Е | Н | О | З | Щ |
|---|---|---|---|---|
| • | – • | – – – | – – • • | – – • – |

Определите текст радиограммы. В ответе укажите буквы, которые встречаются в тексте радиограммы более одного раза.

Ответ: _____.

**3** Дано четыре числа: 35, 4598, 54321, 24. Для какого из приведённых чисел ИСТИННО высказывание:
(Число > 100) **И НЕ** (Число нечётное)?
В ответе запишите это число.

Ответ: _____.

**4** Между населёнными пунктами A, B, C, D, E построены дороги, протяжённость которых (в километрах) приведена в таблице.

| | A | B | C | D | E |
|---|---|---|---|---|---|
| A | | 2 | | | 3 |
| B | 2 | | 5 | 2 | 4 |
| C | | 5 | | 1 | |
| D | | 2 | 1 | | |
| E | 3 | 4 | | | |

Определите длину кратчайшего пути между пунктами A и D. Передвигаться можно только по дорогам, протяжённость которых указана в таблице. Каждый пункт можно посетить только один раз.

Ответ: _____.

**5** У исполнителя Утроитель две команды, которым присвоены номера:

**1. вычти 1**

**2. умножь на 3**

Первая из них уменьшает число на экране на 1, вторая утраивает его.

Составьте алгоритм получения **из числа 4 числа 25**, содержащий не более 5 команд. В ответе запишите только номера команд.

*(Например, 21211 – это алгоритм:*
*умножь на 3*
*вычти 1*
*умножь на 3*
*вычти 1*
*вычти 1,*
*который преобразует число 2 в 13.)*

Если таких алгоритмов более одного, то запишите любой из них.

Ответ: _____.



**6** Ниже приведена программа, записанная на пяти языках программирования.

**Алгоритмический язык**

```
алг
нач
цел s, t
ввод s
ввод t
если не (s >= 2 и t < 5)
то вывод "YES"
иначе вывод "NO"
все
кон
```

**Паскаль**

```
var s, t: integer;
begin
 readln(s);
 readln(t);
 if not((s >= 2) and (t < 5))
  then writeln("YES")
  else writeln("NO")
end.
```

**Бейсик**

```
DIM s, t AS INTEGER
INPUT s
INPUT t
IF NOT (s >= 2 AND t < 5) THEN
  PRINT "YES"
ELSE
  PRINT "NO"
ENDIF
```

**Python**

```
s = int(input())
t = int(input())
if not ((s >= 2) and (t < 5)):
    print("YES")
else:
    print("NO")
```

**C++**

```
#include <iostream>
using namespace std;

int main(){
   int s, t;
   cin >> s;
   cin >> t;
   if not((s >= 2) and (t < 5))
     cout << "YES" << endl;
   else
     cout << "NO" << endl;
   return 0;
 }
```

Было проведено 9 запусков программы, при которых в качестве значений переменных *s* и *t* вводились следующие пары чисел:
(12, 5); (5, 3); (–4, 1); (2, –5); (5, –7); (10, 3); (18, 6); (3, 0); (2, 5).
Сколько было запусков, при которых программа напечатала «YES»?

Ответ: _____.

**7** Доступ к файлу **hi.gif**, находящемуся на сервере **past.ru**, осуществляется по протоколу **https**. Фрагменты адреса файла закодированы цифрами от 1 до 7. Запишите последовательность этих цифр, кодирующую адрес указанного файла в сети Интернет.

1) ru
2) ://
3) past.
4) .gif
5) https
6) hi
7) /

Ответ: | | | | | | | |

**8** В языке запросов поискового сервера для обозначения логической операции «ИЛИ» используется символ «|», а для логической операции «И» – символ «&».
В таблице приведены запросы и количество найденных по ним страниц некоторого сегмента сети Интернет.

| **Запрос** | **Найдено страниц (в тысячах)** |
|---|---|
| *Бабочка & Гусеница* | 1220 |
| *Бабочка* | 2210 |
| *Гусеница* | 3550 |

Какое количество страниц (в тысячах) будет найдено по запросу
*Бабочка | Гусеница*?
Считается, что все запросы выполнялись практически одновременно, так что хранящаяся на поисковом сервере информация о наборе страниц, содержащих все искомые слова, не изменялась за время выполнения запросов.

Ответ: _____.

**9**

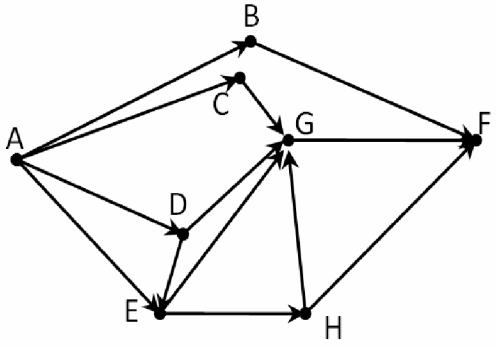

На рисунке – схема дорог, связывающих города A, B, C, D, E, F, G, H. По каждой дороге можно двигаться только в одном направлении, указанном стрелкой. Сколько существует различных путей из города A в город F?

Ответ: _____.

**10** Переведите двоичное число 1111001 в десятичную систему счисления.

Ответ: _____.

Копирование не допускается. 2021 г.

## Часть 2

***Задания этой части (11–15) выполняются на компьютере. Ответами к заданиям 11, 12 являются слово или число, которые следует записать в БЛАНК ОТВЕТОВ № 1 справа от номера соответствующего задания, начиная с первой клеточки. Каждый символ пишите в отдельной клеточке в соответствии с приведёнными в бланке образцами.***
***Результатом выполнения заданий 13–15 является отдельный файл (для одного задания – один файл). Формат файла, его имя и каталог для сохранения Вам сообщат организаторы экзамена.***

**11** В одном из произведений А.П. Чехова, текст которого приведён в подкаталоге каталога **Проза**, есть герой с фамилией Лимонадов. С помощью поисковых средств операционной системы и текстового редактора или браузера выясните название этого произведения.

Ответ: _____.

**12** Сколько файлов объёмом более 5 Мб каждый содержится в подкаталогах каталога **DEMO-12**? В ответе укажите только число.

Ответ: _____.

***Не забудьте перенести все ответы на задания 1–12 в бланк ответов № 1 в соответствии с инструкцией по выполнению работы. Проверьте, чтобы каждый ответ был записан в строке с номером соответствующего задания.***



***Выберите ОДНО из предложенных ниже заданий: 13.1 или 13.2.***

**13.1**

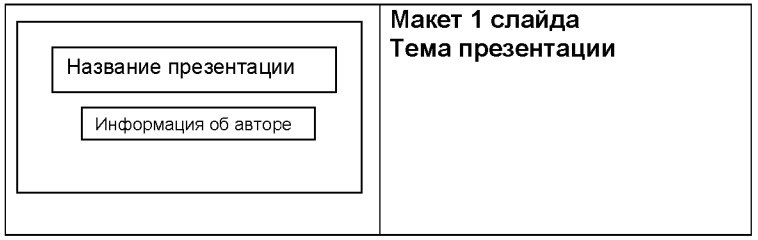

Используя информацию и иллюстративный материал, содержащийся в каталоге DEMO-13, создайте презентацию из трёх слайдов на тему «Норка». В презентации должны содержаться краткие иллюстрированные сведения о внешнем виде, ареале обитания, образе жизни и рационе норок. Все слайды должны быть выполнены в едином стиле, каждый слайд должен быть озаглавлен.
Презентацию сохраните в файле, имя которого Вам сообщат организаторы экзамена.

**Требования к оформлению работы**

1. Ровно три слайда без анимации. Параметры страницы (слайда): экран (16:9), ориентация альбомная.
2. Содержание, структура, форматирование шрифта и размещение изображений на слайдах:
   - первый слайд – титульный слайд с названием презентации, в подзаголовке титульного слайда в качестве информации об авторе презентации указывается идентификационный номер участника экзамена;
   - второй слайд – основная информация в соответствии с заданием, размещённая по образцу на рисунке макета слайда 2:
     - заголовок слайда;
     - два изображения;
     - два блока текста;
   - третий слайд – дополнительная информация по теме презентации, размещённая по образцу на рисунке макета слайда 3:
     - заголовок слайда;
     - три изображения;
     - три блока текста.

| | |
|---|---|
| 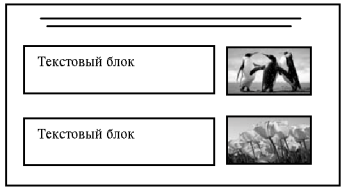 | **Макет 2 слайда**<br>**Основная информация по теме презентации** |
| 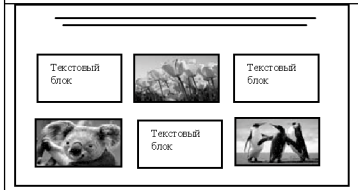 | **Макет 3 слайда**<br>**Дополнительная информация по теме презентации** |

В презентации должен использоваться единый тип шрифта.

Размер шрифта для названия презентации на титульном слайде – 40 пунктов, для подзаголовка на титульном слайде и заголовков слайдов – 24 пункта, для подзаголовков на втором и третьем слайдах и для основного текста – 20 пунктов.

Текст не должен перекрывать основные изображения и сливаться с фоном.

**13.2** Создайте в текстовом редакторе документ и напишите в нём следующий текст, точно воспроизведя всё оформление текста, имеющееся в образце.
Данный текст должен быть набран шрифтом размером 14 пунктов обычного начертания. Отступ первой строки первого абзаца основного текста – 1 см. Расстояние между строками текста не менее высоты одинарного, но не более полуторного междустрочного интервала. Основной текст выровнен по ширине; заголовок и текст в ячейках второго столбца таблицы – по центру. Текст в ячейках первого столбца таблицы выровнен по левому краю. В основном тексте и таблице есть слова, выделенные полужирным шрифтом и курсивом или подчёркиванием. Ширина таблицы меньше ширины основного текста. Таблица выровнена на странице по центру.
При этом допустимо, чтобы ширина Вашего текста отличалась от ширины текста в примере, поскольку ширина текста зависит от размеров страницы и полей. В этом случае разбиение текста на строки должно соответствовать стандартной ширине абзаца.
Интервал между текстом и таблицей не менее 12 пунктов, но не более 24 пунктов.
Текст сохраните в файле, имя которого Вам сообщат организаторы.

---

**ВАРЕНЬЕ ИЗ ШЕЛКОВИЦЫ**

| ***Ингредиенты*** | ***Количество*** |
|---|---|
| Ягоды шелковицы | 1 кг |
| Сахар | 500 г |
| Лимонная кислота | 0,5 ч. л. |

Аккуратно перебрать *ягоды шелковицы*, положить в дуршлаг, помыть, обсушить, всыпать в них сахар, выстоять их в течение 6 часов. Затем высыпать их в кастрюлю и 5–8 минут варить на очень медленном огне. Отсудить варенье. Далее повторить процедуру 5–8 минутной варки 6 раз. В самом конце добавить половину чайной ложки кислоты.

Десерт остудить, разложить по стерилизованным банкам и укупорить их прокипячёнными крышками.

Копирование не допускается. 2021 г.

**14** В электронную таблицу занесли данные олимпиады по математике Ниже приведены первые пять строк таблицы.

| | A | B | C | D |
|---|---|---|---|---|
| 1 | **номер участника** | **номер школы** | **класс** | **баллы** |
| 2 | участник 1 | 38 | 8 | 55 |
| 3 | участник 2 | 32 | 9 | 329 |
| 4 | участник 3 | 30 | 8 | 252 |
| 5 | участник 4 | 50 | 8 | 202 |

В столбце A записан номер участника; в столбце B – номер школы; в столбце C – класс; в столбце D – набранные баллы.
Всего в электронную таблицу были занесены данные по 1000 участников.

***Выполните задание.***

Откройте файл с данной электронной таблицей (расположение файла Вам сообщат организаторы экзамена). На основании данных, содержащихся в этой таблице, выполните задания.

1. Сколько восьмиклассников набрали более 210 баллов? Ответ на этот вопрос запишите в ячейку H2 таблицы.
2. Каков средний балл, полученный учениками школы № 2? Ответ на этот вопрос запишите в ячейку H3 таблицы с точностью не менее двух знаков после запятой.
3. Постройте круговую диаграмму, отображающую соотношение числа участников из 7, 8 и 9 классов. Левый верхний угол диаграммы разместите вблизи ячейки G6. В поле диаграммы должны присутствовать легенда (обозначение, какой сектор диаграммы соответствует каким данным) и числовые значения данных, по которым построена диаграмма.

Полученную таблицу необходимо сохранить под именем, указанным организаторами экзамена.

Копирование не допускается. 2021 г.

***Выберите ОДНО из предложенных ниже заданий: 15.1 или 15.2.***

**15.1** Исполнитель Робот умеет перемещаться по лабиринту, начерченному на плоскости, разбитой на клетки. Между соседними (по сторонам) клетками может стоять стена, через которую Робот пройти не может.
У Робота есть девять команд. Четыре команды – это команды-приказы:

**вверх вниз влево вправо**

При выполнении любой из этих команд Робот перемещается на одну клетку соответственно: вверх ↑, вниз ↓, влево ←, вправо →. Если Робот получит команду передвижения сквозь стену, то он разрушится.
Также у Робота есть команда **закрасить**, при которой закрашивается клетка, в которой Робот находится в настоящий момент.
Ещё четыре команды – это команды проверки условий. Эти команды проверяют, свободен ли путь для Робота в каждом из четырёх возможных направлений:

**сверху свободно снизу свободно слева свободно справа свободно**

Эти команды можно использовать вместе с условием «**если**», имеющим следующий вид:
**если** *условие* **то**
*последовательность команд*
**все**
Здесь *условие* – одна из команд проверки условия.
*Последовательность команд* – это одна или несколько любых команд-приказов.
Например, для передвижения на одну клетку вправо, если справа нет стенки и закрашивания клетки, можно использовать такой алгоритм:
**если справа свободно то**
**вправо**
**закрасить**
**все**
В одном условии можно использовать несколько команд проверки условий, применяя логические связки **и**, **или**, **не**, например:
**если (справа свободно) и (не снизу свободно) то**
**вправо**
**все**
Для повторения последовательности команд можно использовать цикл «**пока**», имеющий следующий вид:
**нц пока** *условие*
*последовательность команд*
**кц**

Например, для движения вправо, пока это возможно, можно использовать следующий алгоритм:

**нц пока справа свободно**
**вправо**
**кц**

***Выполните задание.***

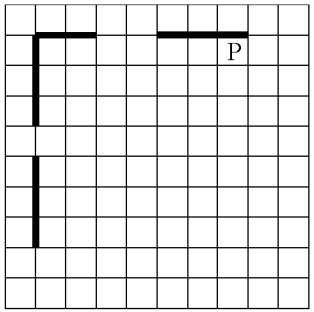

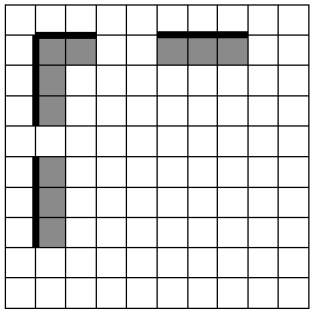

На бесконечном поле есть горизонтальная и вертикальная стены. Левый конец горизонтальной стены соединён с верхним концом вертикальной стены. **Длины стен неизвестны.** В каждой стене есть ровно один проход, точное место прохода и его ширина неизвестны. Робот находится в клетке, расположенной непосредственно под горизонтальной стеной у её правого конца.

На рисунке указан один из возможных способов расположения стен и Робота (Робот обозначен буквой «Р»).

Напишите для Робота алгоритм, закрашивающий все клетки, расположенные непосредственно ниже горизонтальной стены и правее вертикальной стены. Проходы должны остаться незакрашенными. Робот должен закрасить только клетки, удовлетворяющие данному условию. Например, для приведённого выше рисунка Робот должен закрасить следующие клетки (см. рисунок).

При исполнении алгоритма Робот не должен разрушиться, выполнение алгоритма должно завершиться. Конечное расположение Робота может быть произвольным.

Алгоритм должен решать задачу для любого допустимого расположения стен и любого расположения и размера проходов внутри стен.

Алгоритм может быть выполнен в среде формального исполнителя или записан в текстовом редакторе.

Сохраните алгоритм в формате программы Кумир или в текстовом файле. Название файла и каталог для сохранения Вам сообщат организаторы экзамена.

**15.2** Напишите программу, которая в последовательности натуральных чисел определяет минимальное число, оканчивающееся на 2. Программа получает на вход количество чисел в последовательности, а затем сами числа. В последовательности всегда имеется число, оканчивающееся на 2.

Количество чисел не превышает 1000. Введённые числа по модулю не превышают 30 000.

Программа должна вывести одно число: минимальное число, оканчивающееся на 2.

**Пример работы программы:**

| Входные данные | Выходные данные |
|---|---|
| 3<br>22<br>12<br>36 | 12 |

**Номер дополнительного материала, используемого при проведении экзамена по ИНФОРМАТИКЕ**

| № КИМ | № дополнительного материала | № места участника *(заполняется вручную)* |
|---|---|---|
| | **786** | |

# НОМЕР КИМ

## Инструкция по выполнению работы

Работа состоит из двух частей, включающих в себя 15 заданий. Часть 1 содержит 10 заданий с кратким ответом; часть 2 содержит 5 заданий, которые необходимо выполнить на компьютере.

На выполнение работы по информатике отводится 2 часа 30 минут (150 минут). Вы можете самостоятельно определять время, которое отводите на выполнение заданий, но рекомендуемое время на выполнение заданий части 1 – 30 минут, на выполнение заданий части 2 – 2 часа (120 минут).

Ответы к заданиям 1–12 записываются в виде числа, слова, последовательности букв или цифр. Ответ запишите в поле ответа в тексте работы, а затем перенесите в бланк ответов № 1.

Результатом выполнения каждого из заданий 13–15 является отдельный файл. Формат файла, его имя и каталог для сохранения Вам сообщат организаторы экзамена.

Все бланки заполняются яркими чёрными чернилами. Допускается использование гелевой или капиллярной ручки.

При выполнении заданий можно пользоваться черновиком. **Записи в черновике, а также в тексте контрольных измерительных материалов не учитываются при оценивании работы.**

Баллы, полученные Вами за выполненные задания, суммируются. Постарайтесь выполнить как можно больше заданий и набрать наибольшее количество баллов.

После завершения работы проверьте, чтобы ответ на каждое задание в бланке ответов № 1 был записан под правильным номером.

***Желаем успеха!***

Копирование не допускается. 2021 г.

## Часть 1

***Ответами к заданиям 1–10 являются число, слово, последовательность букв или цифр. Ответы укажите сначала в тексте работы, а затем перенесите в БЛАНК ОТВЕТОВ № 1 справа от номера соответствующего задания, начиная с первой клеточки, без пробелов, запятых и других дополнительных символов. Каждый символ пишите в отдельной клеточке в соответствии с приведёнными в бланке образцами.***

**1** В одной из кодировок Unicode каждый символ кодируется 16 битами.
Вова написал текст (в нём нет лишних пробелов):

«Мой дядя самых честных правил,
Когда не в шутку занемог…»

Ученик вычеркнул из текста одно слово. Заодно он вычеркнул ставший лишним пробел – два пробела не должны идти подряд.
При этом размер нового предложения в данной кодировке оказался на 6 байт меньше, чем размер исходного предложения. Напишите в ответе вычеркнутое слово.

Ответ: _____.

**2** От разведчика была получена следующая шифрованная радиограмма, переданная с использованием азбуки Морзе.

– – • – – – – – • • • – – – • – • –

При передаче радиограммы было потеряно разбиение на буквы, но известно, что в радиограмме использовались только следующие буквы.

| А | Г | М | К | Ю |
|---|---|---|---|---|
| • – | – – • | – – | – • – | • • – – |

Определите текст радиограммы.
В ответе запишите получившееся слово (набор букв).

Ответ: _____.

**3** Напишите наименьшее натуральное число $x$, для которого ИСТИННО высказывание:
**НЕ** (($x > 3$) **ИЛИ** ($x < 2$)) **И** ($x > 2$).

Ответ: _____.

**4** Между населёнными пунктами A, B, C, D, E, F построены дороги, протяжённость которых (в километрах) приведена в таблице.

| | A | B | C | D | E | F |
|---|---|---|---|---|---|---|
| A | | 3 | 5 | | | 15 |
| B | 3 | | 1 | | | |
| C | 5 | 1 | | 1 | | |
| D | | | 1 | | 2 | 6 |
| E | | | | 2 | | 2 |
| F | 15 | | | 6 | 2 | |

Определите длину кратчайшего пути между пунктами A и F. Передвигаться можно только по дорогам, указанным в таблице. Каждый пункт можно посетить только один раз.

Ответ: _____.

**5** У исполнителя Делитель две команды, которым присвоены номера:

**1. раздели на 2**

**2. вычти 1**

Первая из них уменьшает число на экране в 2 раза, вторая уменьшает его на 1.

Исполнитель работает только с натуральными числами.

Составьте алгоритм получения **из числа 65 числа 4**, содержащий не более 5 команд. В ответе запишите только номера команд.

(*Например, 12112 – это алгоритм:*
*раздели на 2*
*вычти 1*
*раздели на 2*
*раздели на 2*
*вычти 1,*
*который преобразует число 42 в число 4.)*

Если таких алгоритмов более одного, то запишите любой из них.

Ответ: _____.



**6** Ниже приведена программа, записанная на пяти языках программирования.

**Алгоритмический язык**

```
алг
нач
цел s, t, A
ввод s
ввод t
ввод A
если s > A или t > 11
то вывод "YES"
иначе вывод "NO"
все
кон
```

**Паскаль**

```
var s, t, A: integer;
begin
 readln(s);
 readln(t);
 readln(A);
 if (s > A) or (t > 11)
  then writeln("YES")
  else writeln("NO")
end.
```

**Бейсик**

```
DIM s, t, A AS INTEGER
INPUT s
INPUT t
INPUT A
IF s > A OR t > 11 THEN
  PRINT "YES"
ELSE
  PRINT "NO"
ENDIF
```

**Python**

```
s = int(input())
t = int(input())
A = int(input())
if (s > A) or (t > 11):
    print("YES")
else:
    print("NO")
```

**C++**

```
#include <iostream>
using namespace std;

int main(){
   int s, t, A;
   cin >> s;
   cin >> t;
   cin >> A;
   if (s > A) or (t > 11)
     cout << "YES" << endl;
   else
     cout << "NO" << endl;
   return 0;
 }
```

Было проведено 9 запусков программы, при которых в качестве значений переменных $s$ и $t$ вводились следующие пары чисел:
(–9, 11); (2, 7); (5, 12); (2, –2); (7, –9); (12, 6); (9, –1); (7, 11); (11, –5).
Укажите количество целых значений параметра $A$, при которых для указанных входных данных программа напечатает «NO» шесть раз.

Ответ: _____.

**7** Доступ к файлу **com.htm**, находящемуся на сервере **txt.ru**, осуществляется по протоколу **http**. Фрагменты адреса файла закодированы цифрами от 1 до 7. Запишите последовательность этих цифр, кодирующую адрес указанного файла в сети Интернет.

1) txt
2) http
3) /
4) com
5) .ru
6) ://
7) .htm

Ответ: | | | | | | | |

**8** В языке запросов поискового сервера для обозначения логической операции «ИЛИ» используется символ «|», а для обозначения логической операции «И» – символ «&».
В таблице приведены запросы и количество найденных по ним страниц некоторого сегмента сети Интернет.

| Запрос | Найдено страниц (в тысячах) |
|---|---|
| *Скорпион* | 3300 |
| *Козерог* | 1900 |
| *Скорпион & Козерог* | 800 |

Какое количество страниц (в тысячах) будет найдено по запросу *Скорпион | Козерог*?
Считается, что все запросы выполнялись практически одновременно, так что набор страниц, содержащих все искомые слова, не изменялся за время выполнения запросов.

Ответ: _____.

**9**

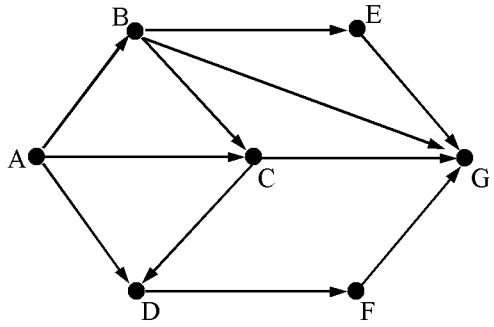

На рисунке – схема дорог, связывающих города A, B, C, D, E, F, G. По каждой дороге можно двигаться только в одном направлении, указанном стрелкой. Сколько существует различных путей из города A в город G?

Ответ: _____.

**10** Переведите число 139 из десятичной системы счисления в двоичную систему счисления. Сколько единиц содержит полученное число? В ответе укажите одно число – количество единиц.

Ответ: _____.

Копирование не допускается. 2021 г.

## Часть 2

***Задания этой части (11–15) выполняются на компьютере. Ответами к заданиям 11, 12 являются слово или число, которые следует записать в БЛАНК ОТВЕТОВ № 1 справа от номера соответствующего задания, начиная с первой клеточки. Каждый символ пишите в отдельной клеточке в соответствии с приведёнными в бланке образцами.***
***Результатом выполнения заданий 13–15 является отдельный файл (для одного задания – один файл). Формат файла, его имя и каталог для сохранения Вам сообщат организаторы экзамена.***

**11** В одном из произведений А.П. Чехова, текст которого приведён в подкаталоге каталога **Проза**, есть герой с фамилией Елдырин. С помощью поисковых средств операционной системы и текстового редактора или браузера выясните должность этого героя.

Ответ: _____.

**12** Сколько файлов объёмом менее 400 Кб каждый содержится в подкаталогах каталога **DEMO-12**? В ответе укажите только число.

Ответ: _____.

***Не забудьте перенести все ответы на задания 1–12 в бланк ответов № 1 в соответствии с инструкцией по выполнению работы. Проверьте, чтобы каждый ответ был записан в строке с номером соответствующего задания.***



***Выберите ОДНО из предложенных ниже заданий: 13.1 или 13.2.***

**13.1**

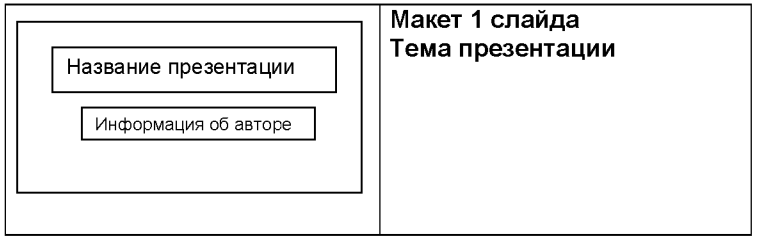

Используя информацию и иллюстративный материал, содержащийся в каталоге DEMO-13, создайте презентацию из трёх слайдов на тему «Леопард». В презентации должны содержаться краткие иллюстрированные сведения о внешнем виде, ареале обитания, образе жизни и рационе леопардов. Все слайды должны быть выполнены в едином стиле, каждый слайд должен быть озаглавлен.
Презентацию сохраните в файле, имя которого Вам сообщат организаторы экзамена.

**Требования к оформлению работы**

1. Ровно три слайда без анимации. Параметры страницы (слайда): экран (16:9), ориентация альбомная.
2. Содержание, структура, форматирование шрифта и размещение изображений на слайдах:
   - первый слайд – титульный слайд с названием презентации, в подзаголовке титульного слайда в качестве информации об авторе презентации указывается идентификационный номер участника экзамена;
   - второй слайд – основная информация в соответствии с заданием, размещённая по образцу на рисунке макета слайда 2:
     - заголовок слайда;
     - два изображения;
     - два блока текста;
   - третий слайд – дополнительная информация по теме презентации, размещённая по образцу на рисунке макета слайда 3:
     - заголовок слайда;
     - три изображения;
     - три блока текста.

| | |
|---|---|
| 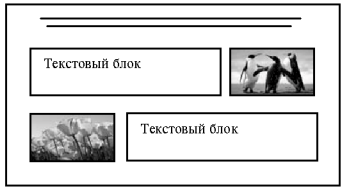 | **Макет 2 слайда**<br>**Основная информация по теме презентации** |
| 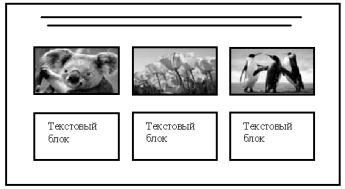 | **Макет 3 слайда**<br>**Дополнительная информация по теме презентации** |

В презентации должен использоваться единый тип шрифта.

Размер шрифта для названия презентации на титульном слайде – 40 пунктов, для подзаголовка на титульном слайде и заголовков слайдов – 24 пункта, для подзаголовков на втором и третьем слайдах и для основного текста – 20 пунктов.

Текст не должен перекрывать основные изображения и сливаться с фоном.

Копирование не допускается. 2021 г.

**13.2** Создайте в текстовом редакторе документ и напишите в нём следующий текст, точно воспроизведя всё оформление текста, имеющееся в образце.

Данный текст должен быть набран шрифтом размером 14 пунктов обычного начертания. Отступ первой строки первого абзаца основного текста – 1 см. Расстояние между строками текста не менее высоты одинарного, но не более полуторного междустрочного интервала. Основной текст выровнен по ширине; заголовок и текст в ячейках второго столбца таблицы – по центру. Текст в ячейках первого столбца таблицы выровнен по левому краю. В основном тексте и таблице есть слова, выделенные полужирным шрифтом и курсивом или подчёркиванием. Ширина таблицы меньше ширины основного текста. Таблица выровнена на странице по центру.

При этом допустимо, чтобы ширина Вашего текста отличалась от ширины текста в примере, поскольку ширина текста зависит от размеров страницы и полей. В этом случае разбиение текста на строки должно соответствовать стандартной ширине абзаца.

Интервал между текстом и таблицей не менее 12 пунктов, но не более 24 пунктов.

Текст сохраните в файле, имя которого Вам сообщат организаторы.

---

**ВАРЕНЬЕ РЯБИНОВОЕ С ЯБЛОКАМИ**

| ***Ингредиенты*** | ***Количество*** |
|---|---|
| Ягоды красной рябины | 700 г |
| Сахар | 800 г |
| Яблоки | 300 г |

Берём подмороженную *красную рябину*, отделяем её от кисти, удаляя испорченные, недозревшие и мелкие ягоды. Бланшируем плоды в кипящей воде около 5 минут. Нарезанные дольками яблоки заранее бланшируем в кипящей воде 2–3 минуты, а затем слегка промываем холодной водой. В сироп на основе отвара рябины кладем ягоды рябины и яблоки. Рябиновый сироп оставляем на 10 часов в варочной ёмкости. Варенье варим по 8–10 минут через каждые 8 часов 3 раза.

**14** В электронную таблицу занесли информацию о грузоперевозках, совершённых некоторым автопредприятием с 1 по 9 октября. Ниже приведены первые пять строк таблицы.

| | A | B | C | D | E | F |
|---|---|---|---|---|---|---|
| 1 | Дата | Пункт отправления | Пункт назначения | Расстояние | Расход бензина | Масса груза |
| 2 | 1 октября | Липки | Берёзки | 432 | 63 | 770 |
| 3 | 1 октября | Орехово | Дубки | 121 | 17 | 670 |
| 4 | 1 октября | Осинки | Вязово | 333 | 47 | 830 |
| 5 | 1 октября | Липки | Вязово | 384 | 54 | 730 |

Каждая строка таблицы содержит запись об одной перевозке.
В столбце A записана дата перевозки (от «1 октября» до «9 октября»); в столбце B – название населённого пункта отправления перевозки; в столбце C – название населённого пункта назначения перевозки; в столбце D – расстояние, на которое была осуществлена перевозка (в километрах); в столбце E – расход бензина на всю перевозку (в литрах); в столбце F – масса перевезённого груза (в килограммах).
Всего в электронную таблицу были занесены данные по 370 перевозкам в хронологическом порядке.

***Выполните задание.***
Откройте файл с данной электронной таблицей (расположение файла Вам сообщат организаторы экзамена). На основании данных, содержащихся в этой таблице, выполните задания.

1. Какова суммарная масса грузов перевезённых с 3 по 5 октября? Ответ на этот вопрос запишите в ячейку H2 таблицы.
2. Какова средняя масса груза при автоперевозках, осуществлённых из города Орехово? Ответ на этот вопрос запишите в ячейку H3 таблицы с точностью не менее одного знака после запятой.
3. Постройте круговую диаграмму, отображающую соотношение количества перевозок из городов Дубки, Липки, Орехово. Левый верхний угол диаграммы разместите вблизи ячейки G6. В поле диаграммы должны присутствовать легенда (обозначение, какой сектор диаграммы соответствует каким данным) и числовые значения данных, по которым построена диаграмма.

Полученную таблицу необходимо сохранить под именем, указанным организаторами экзамена.

Копирование не допускается. 2021 г.

***Выберите ОДНО из предложенных ниже заданий: 15.1 или 15.2.***

**15.1** Исполнитель Робот умеет перемещаться по лабиринту, начерченному на плоскости, разбитой на клетки. Между соседними (по сторонам) клетками может стоять стена, через которую Робот пройти не может.
У Робота есть девять команд. Четыре команды – это команды-приказы:

**вверх вниз влево вправо**

При выполнении любой из этих команд Робот перемещается на одну клетку соответственно: вверх ↑, вниз ↓, влево ←, вправо →. Если Робот получит команду передвижения сквозь стену, то он разрушится.
Также у Робота есть команда **закрасить**, при которой закрашивается клетка, в которой Робот находится в настоящий момент.
Ещё четыре команды – это команды проверки условий. Эти команды проверяют, свободен ли путь для Робота в каждом из четырёх возможных направлений:

**сверху свободно снизу свободно слева свободно справа свободно**

Эти команды можно использовать вместе с условием «**если**», имеющим следующий вид:
**если** *условие* **то**
*последовательность команд*
**все**
Здесь *условие* – одна из команд проверки условия.
*Последовательность команд* – это одна или несколько любых команд-приказов.
Например, для передвижения на одну клетку вправо, если справа нет стенки и закрашивания клетки, можно использовать такой алгоритм:
**если справа свободно то**
**вправо**
**закрасить**
**все**
В одном условии можно использовать несколько команд проверки условий, применяя логические связки **и**, **или**, **не**, например:
**если (справа свободно) и (не снизу свободно) то**
**вправо**
**все**
Для повторения последовательности команд можно использовать цикл «**пока**», имеющий следующий вид:
**нц пока** *условие*
*последовательность команд*
**кц**

Например, для движения вправо, пока это возможно, можно использовать следующий алгоритм:

**нц пока справа свободно**
**вправо**
**кц**

***Выполните задание.***

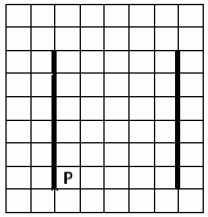

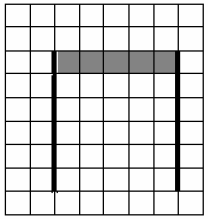

На бесконечном поле имеются две вертикальные стены одинаковой длины, расположенные точно одна напротив другой. **Длина стен неизвестна**. **Расстояние между стенами неизвестно**. Робот находится справа от первой стены в клетке, расположенной у её нижнего края.

На рисунке указан один из возможных способов расположения стен и Робота (Робот обозначен буквой «Р»):

Напишите для Робота алгоритм, закрашивающий все клетки самого верхнего ряда, расположенные между стенами. Робот должен закрасить только клетки, удовлетворяющие данному условию. Например, для приведённого выше рисунка Робот должен закрасить следующие клетки (см. рисунок):

Конечное расположение Робота может быть произвольным. Алгоритм должен решать задачу для произвольного размера поля и любого допустимого расположения стен внутри прямоугольного поля. При исполнении алгоритма Робот не должен разрушиться.

Алгоритм может быть выполнен в среде формального исполнителя или записан в текстовом редакторе.

Сохраните алгоритм в формате программы Кумир или в текстовом файле. Название файла и каталог для сохранения Вам сообщат организаторы экзамена.

**15.2** Напишите программу, которая в последовательности натуральных чисел определяет количество чисел, кратных 6 и оканчивающихся на 8. Программа получает на вход количество чисел в последовательности, а затем сами числа.

Количество чисел не превышает 1000. Введённые числа по модулю не превышают 30 000.

Программа должна вывести одно число: количество чисел, кратных 6 и оканчивающихся на 8.

**Пример работы программы:**

| Входные данные | Выходные данные |
|---|---|
| 3<br>18<br>25<br>48 | 2 |

Копирование не допускается. 2021 г.

**Номер дополнительного материала, используемого при проведении экзамена по ИНФОРМАТИКЕ**

| № КИМ | № дополнительного материала | № места участника *(заполняется вручную)* |
|---|---|---|
| | **785** | |

# НОМЕР КИМ

## Инструкция по выполнению работы

Работа состоит из двух частей, включающих в себя 15 заданий. Часть 1 содержит 10 заданий с кратким ответом; часть 2 содержит 5 заданий, которые необходимо выполнить на компьютере.

На выполнение работы по информатике отводится 2 часа 30 минут (150 минут). Вы можете самостоятельно определять время, которое отводите на выполнение заданий, но рекомендуемое время на выполнение заданий части 1 – 30 минут, на выполнение заданий части 2 – 2 часа (120 минут).

Ответы к заданиям 1–12 записываются в виде числа, слова, последовательности букв или цифр. Ответ запишите в поле ответа в тексте работы, а затем перенесите в бланк ответов № 1.

Результатом выполнения каждого из заданий 13–15 является отдельный файл. Формат файла, его имя и каталог для сохранения Вам сообщат организаторы экзамена.

Все бланки заполняются яркими чёрными чернилами. Допускается использование гелевой или капиллярной ручки.

При выполнении заданий можно пользоваться черновиком. **Записи в черновике, а также в тексте контрольных измерительных материалов не учитываются при оценивании работы.**

Баллы, полученные Вами за выполненные задания, суммируются. Постарайтесь выполнить как можно больше заданий и набрать наибольшее количество баллов.

После завершения работы проверьте, чтобы ответ на каждое задание в бланке ответов № 1 был записан под правильным номером.

***Желаем успеха!***

Копирование не допускается. 2021 г.

## Часть 1

***Ответами к заданиям 1–10 являются число, слово, последовательность букв или цифр. Ответы укажите сначала в тексте работы, а затем перенесите в БЛАНК ОТВЕТОВ № 1 справа от номера соответствующего задания, начиная с первой клеточки, без пробелов, запятых и других дополнительных символов. Каждый символ пишите в отдельной клеточке в соответствии с приведёнными в бланке образцами.***

**1** В кодировке КОИ-8 каждый символ кодируется 8 битами.
Вова написал текст (в нём нет лишних пробелов):

«Лук, репа, горох, свёкла, морковь, кукуруза, картофель, топинамбур – овощи».

Ученик вычеркнул из списка название одного овоща. Заодно он вычеркнул ставшие лишними запятую и пробел – два пробела не должны идти подряд. При этом размер нового предложения в данной кодировке оказался на 5 байт меньше, чем размер исходного предложения. Напишите в ответе вычеркнутое название овоща.

Ответ: _____.

**2** Сообщение было зашифровано кодом. Использовались только буквы, приведённые в таблице.

| А | Б | В | Г | Д | Е |
|---|---|---|---|---|---|
| **..0..** | **.0..0** | **.00.0** | **.0000** | **...0.** | **.0.00** |

Определите, какая(-ие) буква(-ы) в сообщении повторяется(-ются) более одного раза, и запишите её (их) в ответе.

**.0..0.00.0.00.0...0..0.00**

Ответ: _____.

**3** Напишите наименьшее натуральное число $x$, для которого ИСТИННО высказывание:
$(x > 2)$ **И** $((x < 4)$ **ИЛИ** $(x > 4))$.

Ответ: _____.

**4** Между населёнными пунктами A, B, C, D, E, F построены дороги, протяжённость которых приведена в таблице.

| | A | B | C | D | E | F |
|---|---|---|---|---|---|---|
| A | | 8 | 3 | | | |
| B | 8 | | | 3 | | |
| C | 3 | | | | 4 | 3 |
| D | | 3 | | | 1 | 3 |
| E | | | 4 | 1 | | 2 |
| F | | | 3 | 3 | 2 | |

Определите длину кратчайшего пути между пунктами A и D (при условии, что передвигаться можно только по указанным в таблице дорогам). Каждый пункт можно посетить только один раз.

Ответ: _____.

**5** У исполнителя Квадратор две команды, которым присвоены номера:

**1. зачеркни слева**

**2. возведи в квадрат**

Первая из них удаляет крайнюю левую цифру числа на экране, вторая – возводит число во вторую степень.

Составьте алгоритм получения **из числа 8 числа 56**, содержащий не более 5 команд. В ответе запишите только номера команд.

*(Например, 12212 – это алгоритм*

*зачеркни слева*

*возведи в квадрат*

*возведи в квадрат*

*зачеркни слева*

*возведи в квадрат,*

*который преобразует число 12 в 36.)*

Если таких алгоритмов более одного, то запишите любой из них.

Ответ: _____.



**6** Ниже приведена программа, записанная на пяти языках программирования.

**Алгоритмический язык**

```
алг
нач
цел s, t, A
ввод s
ввод t
ввод A
если s > 10 или t > A
то вывод "YES"
иначе вывод "NO"
все
кон
```

**Паскаль**

```
var s, t, A: integer;
begin
 readln(s);
 readln(t);
 readln(A);
 if (s > 10) or (t > A)
  then writeln("YES")
  else writeln("NO")
end.
```

**Бейсик**

```
DIM s, t, A AS INTEGER
INPUT s
INPUT t
INPUT A
IF s > 10 OR t > A THEN
  PRINT "YES"
ELSE
  PRINT "NO"
ENDIF
```

**Python**

```
s = int(input())
t = int(input())
A = int(input())
if (s > 10) or (t > A):
    print("YES")
else:
    print("NO")
```

**C++**

```
#include <iostream>
using namespace std;

int main(){
   int s, t, A;
   cin >> s;
   cin >> t;
   cin >> A;
   if (s > 10) or (t > A)
     cout << "YES" << endl;
   else
     cout << "NO" << endl;
   return 0;
 }
```

Было проведено 9 запусков программы, при которых в качестве значений переменных *s* и *t* вводились следующие пары чисел:

(1, 2); (11, 2); (1, 12); (11, 12); (–11, –12); (–11, 12); (–12, 11); (10, 10); (10, 5).

Укажите целое значение параметра *A*, при котором для указанных входных данных программа напечатает «NO» четыре раза.

Ответ: _____.

**7** Доступ к файлу **ftp.doc**, находящемуся на сервере **bit.ru**, осуществляется по протоколу **http**. Фрагменты адреса файла закодированы цифрами от 1 до 7. Запишите последовательность этих цифр, кодирующую адрес указанного файла в сети Интернет.

1) bit
2) .doc
3) /
4) ://
5) .ru
6) http
7) ftp

Ответ: | | | | | | | |

**8** В языке запросов поискового сервера для обозначения логической операции «ИЛИ» используется символ «|», а для логической операции «И» – символ «&».
В таблице приведены запросы и количество найденных по ним страниц некоторого сегмента сети Интернет.

| **Запрос** | **Найдено страниц (в тысячах)** |
|---|---|
| *Шёлк & Китай* | 780 |
| *Шёлк* | 1230 |
| *Китай* | 3210 |

Какое количество страниц (в тысячах) будет найдено по запросу
*Шёлк | Китай*?
Считается, что все запросы выполнялись практически одновременно, так что хранящаяся на поисковом сервере информация о наборе страниц, содержащих все искомые слова, не изменялась за время выполнения запросов.

Ответ: _____.

Копирование не допускается. 2021 г.

**9**

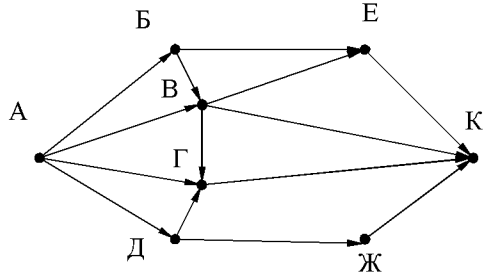

На рисунке – схема дорог, связывающих города А, Б, В, Г, Д, Е, Ж и К. По каждой дороге можно двигаться только в одном направлении, указанном стрелкой. Сколько существует различных путей из города А в город К?

Ответ: _____.

**10** Некоторое число в двоичной системе счисления записывается как 1111011. Запишите это число в десятичной системе.

Ответ: _____.

## Часть 2

***Задания этой части (11–15) выполняются на компьютере. Ответами к заданиям 11, 12 являются слово или число, которые следует записать в БЛАНК ОТВЕТОВ № 1 справа от номера соответствующего задания, начиная с первой клеточки. Каждый символ пишите в отдельной клеточке в соответствии с приведёнными в бланке образцами.***
***Результатом выполнения заданий 13–15 является отдельный файл (для одного задания – один файл). Формат файла, его имя и каталог для сохранения Вам сообщат организаторы экзамена.***

**11** В одном из произведений А.С. Пушкина, текст которого приведён в подкаталоге каталога **Проза**, упоминается собака по кличке Сбогар. С помощью поисковых средств операционной системы и текстового редактора или браузера выясните имя хозяина собаки.

Ответ: _____.

**12** Сколько файлов с расширением .txt содержится в подкаталогах каталога **DEMO-12**? В ответе укажите только число.

Ответ: _____.

***Не забудьте перенести все ответы на задания 1–12 в бланк ответов № 1 в соответствии с инструкцией по выполнению работы. Проверьте, чтобы каждый ответ был записан в строке с номером соответствующего задания.***



***Выберите ОДНО из предложенных ниже заданий: 13.1 или 13.2.***

**13.1** Используя информацию и иллюстративный материал, содержащийся в каталоге ЗАДАНИЕ 13, создайте презентацию из **трёх** слайдов на тему «Эстрагон». В презентации должны содержаться краткие иллюстрированные сведения о растении и пример его использования в кулинарии. Все слайды должны быть выполнены в едином стиле, каждый слайд должен быть озаглавлен.
Презентацию сохраните в файле, имя которого Вам сообщат организаторы экзамена.

**Требования к оформлению презентации**

1. Ровно три слайда без анимации. Параметры страницы (слайда): экран (16:9), ориентация альбомная.
2. Содержание, структура, форматирование шрифта и размещение изображений на слайдах:
   - первый слайд – титульный слайд с названием презентации, в подзаголовке титульного слайда в качестве информации об авторе презентации указывается идентификационный номер участника экзамена;
   - второй слайд – основная информация в соответствии с заданием, размещённая по образцу на рисунке макета слайда 2:
     - заголовок слайда;
     - два блока текста;
     - два изображения;
   - третий слайд – дополнительная информация по теме презентации, размещённая по образцу на рисунке макета слайда 3:
     - заголовок слайда;
     - три изображения;
     - три блока текста.

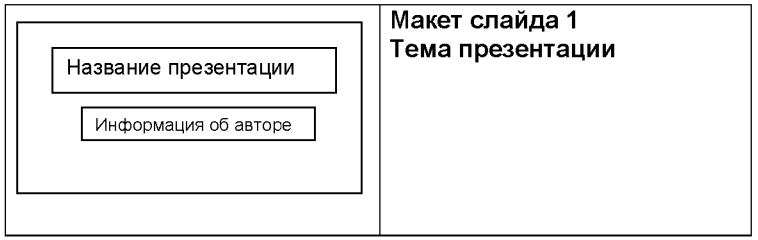

На макетах слайдов существенным является наличие всех объектов, их взаимное расположение. Выравнивание объектов, ориентация изображений выполняются произвольно в соответствии с замыслом автора работы и служат наилучшему раскрытию темы.

| | |
|---|---|
| 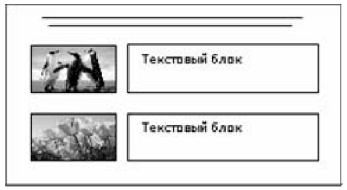 | **Макет слайда 2**<br>**Основная информация по теме презентации** |
| 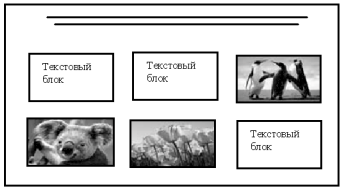 | **Макет слайда 3**<br>**Дополнительная информация по теме презентации** |

В презентации должен использоваться единый тип шрифта.
Размер шрифта: для названия презентации на титульном слайде – 40 пунктов; для подзаголовка на титульном слайде и заголовков слайдов – 24 пункта; для подзаголовков на слайдах 2 и 3 и для основного текста – 20 пунктов.
Текст не должен перекрывать основные изображения или сливаться с фоном.



**13.2** Создайте в текстовом редакторе документ и напишите в нём следующий текст, точно воспроизведя всё оформление текста, имеющееся в образце.
Данный текст должен быть набран шрифтом размером 14 пунктов обычного начертания. Отступ первой строки первого абзаца основного текста – 1 см. Расстояние между строками текста не менее высоты одинарного, но не более полуторного междустрочного интервала. Основной текст выровнен по ширине; заголовок и текст в ячейках второго столбца таблицы – по центру. Текст в ячейках первого столбца таблицы выровнен по левому краю. В основном тексте и таблице есть слова, выделенные полужирным шрифтом и курсивом или подчёркиванием. Ширина таблицы меньше ширины основного текста. Таблица выровнена на странице по центру.
При этом допустимо, чтобы ширина Вашего текста отличалась от ширины текста в примере, поскольку ширина текста зависит от размеров страницы и полей. В этом случае разбиение текста на строки должно соответствовать стандартной ширине абзаца.
Интервал между текстом и таблицей не менее 12 пунктов, но не более 24 пунктов.
Текст сохраните в файле, имя которого Вам сообщат организаторы.

---

**ОБЛЕПИХОВОЕ ВАРЕНЬЕ**

| ***Ингредиенты*** | ***Количество*** |
|---|---|
| Ягоды облепихи | 1 кг |
| Сахар | 1,5 кг |
| Вода | 800 мл |

Перебрать ягоды *облепихи*, положить в дуршлаг, помыть, обсушить. Растворить 1,5 кг сахара в 800 мл горячей воды. Сварить сироп. Высыпать плоды в сироп, хорошо перемешать и оставить на 4 часа, после чего ягоды в сиропе осторожно перемешать и проварить 10 минут. Повторить 10-минутную варку несколько раз. Плоды должны быть в готовом виде почти полупрозрачными.
Десерт остудить, разложить по стерилизованным банкам и укупорить их прокипячёнными крышками.

**14** В электронную таблицу занесли данные о результатах тестирования. Ниже приведены первые пять строк таблицы.

| | A | B | C | D | E |
|---|---|---|---|---|---|
| 1 | **номер участника** | **баллы русский язык** | **баллы математика** | **баллы физика** | **баллы информатика** |
| 2 | участник 1 | 79 | 81 | 44 | 85 |
| 3 | участник 2 | 98 | 23 | 82 | 89 |
| 4 | участник 3 | 48 | 79 | 88 | 90 |
| 5 | участник 4 | 94 | 35 | 90 | 40 |

В столбце A записан номер участника; в столбце B – балл по русскому языку; в столбце C – балл по математике; в столбце D – балл по физике; в столбце E – балл по информатике.
Всего в электронную таблицу были занесены данные по 1000 участников.

***Выполните задание.***

Откройте файл с данной электронной таблицей (расположение файла Вам сообщат организаторы экзамена). На основании данных, содержащихся в этой таблице, выполните задания.

1. Сколько участников тестирования получили по русскому языку и физике в сумме более 140 баллов? Ответ на этот вопрос запишите в ячейку H2 таблицы.
2. Каков средний балл по информатике у участников, которые набрали по математике более 60 баллов? Ответ на этот вопрос запишите в ячейку H3 таблицы с точностью не менее двух знаков после запятой.
3. Постройте круговую диаграмму, отображающую соотношение числа участников, набравших 50 баллов по русскому языку, математике, физике и информатике. Левый верхний угол диаграммы разместите вблизи ячейки G6. В поле диаграммы должны присутствовать легенда (обозначение, какой сектор диаграммы соответствует каким данным) и числовые значения данных, по которым построена диаграмма.

Полученную таблицу необходимо сохранить под именем, указанным организаторами экзамена.

Копирование не допускается. 2021 г.

***Выберите ОДНО из предложенных ниже заданий: 15.1 или 15.2.***

**15.1** Исполнитель Робот умеет перемещаться по лабиринту, начерченному на плоскости, разбитой на клетки. Между соседними (по сторонам) клетками может стоять стена, через которую Робот пройти не может.
У Робота есть девять команд. Четыре команды – это команды-приказы:

**вверх вниз влево вправо**

При выполнении любой из этих команд Робот перемещается на одну клетку соответственно: вверх ↑, вниз ↓, влево ←, вправо →. Если Робот получит команду передвижения сквозь стену, то он разрушится.
Также у Робота есть команда **закрасить**, при которой закрашивается клетка, в которой Робот находится в настоящий момент.
Ещё четыре команды – это команды проверки условий. Эти команды проверяют, свободен ли путь для Робота в каждом из четырёх возможных направлений:

**сверху свободно снизу свободно слева свободно справа свободно**

Эти команды можно использовать вместе с условием «**если**», имеющим следующий вид:
**если** *условие* **то**
*последовательность команд*
**все**
Здесь *условие* – одна из команд проверки условия.
*Последовательность команд* – это одна или несколько любых команд-приказов.
Например, для передвижения на одну клетку вправо, если справа нет стенки и закрашивания клетки, можно использовать такой алгоритм:
**если справа свободно то**
**вправо**
**закрасить**
**все**
В одном условии можно использовать несколько команд проверки условий, применяя логические связки **и**, **или**, **не**, например:
**если (справа свободно) и (не снизу свободно) то**
**вправо**
**все**
Для повторения последовательности команд можно использовать цикл «**пока**», имеющий следующий вид:
**нц пока** *условие*
*последовательность команд*
**кц**

Например, для движения вправо, пока это возможно, можно использовать следующий алгоритм:

**нц пока справа свободно**
**вправо**
**кц**

***Выполните задание.***

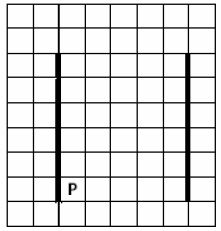

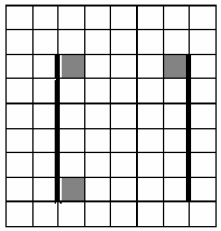

На бесконечном поле имеются две вертикальные стены одинаковой длины, расположенные точно одна напротив другой. **Длина стен неизвестна**. **Расстояние между стенами неизвестно**. Робот находится справа от первой стены в клетке, расположенной у её нижнего края.

На рисунке указан один из возможных способов расположения стен и Робота (Робот обозначен буквой «Р»):

Напишите для Робота алгоритм, закрашивающий клетки, расположенные справа от первой стены, у её нижнего и верхнего края, и клетку, расположенную слева от второй стены, у её верхнего края. Робот должен закрасить только клетки, удовлетворяющие данному условию. Например, для приведённого выше рисунка Робот должен закрасить следующие клетки (см. рисунок):

Конечное расположение Робота может быть произвольным. Алгоритм должен решать задачу для произвольного размера поля и любого допустимого расположения стен внутри прямоугольного поля. При исполнении алгоритма Робот не должен разрушиться.

Алгоритм может быть выполнен в среде формального исполнителя или записан в текстовом редакторе.

Сохраните алгоритм в формате программы Кумир или в текстовом файле. Название файла и каталог для сохранения Вам сообщат организаторы экзамена.

Копирование не допускается. 2021 г.

**15.2** Напишите программу, которая в последовательности натуральных чисел определяет количество чисел, кратных 3 и оканчивающихся на 2. Программа получает на вход количество чисел в последовательности, а затем сами числа.

Количество чисел не превышает 1000. Введённые числа по модулю не превышают 30 000.

Программа должна вывести одно число: количество чисел, кратных 3 и оканчивающихся на 2.

**Пример работы программы:**

| Входные данные | Выходные данные |
|---|---|
| 4<br>12<br>25<br>12<br>9 | 2 |

**Номер дополнительного материала, используемого при проведении экзамена по ИНФОРМАТИКЕ**

| № КИМ | № дополнительного материала | № места участника *(заполняется вручную)* |
|---|---|---|
| | **784** | |

# НОМЕР КИМ

## Инструкция по выполнению работы

Работа состоит из двух частей, включающих в себя 15 заданий. Часть 1 содержит 10 заданий с кратким ответом; часть 2 содержит 5 заданий, которые необходимо выполнить на компьютере.

На выполнение работы по информатике отводится 2 часа 30 минут (150 минут). Вы можете самостоятельно определять время, которое отводите на выполнение заданий, но рекомендуемое время на выполнение заданий части 1 – 30 минут, на выполнение заданий части 2 – 2 часа (120 минут).

Ответы к заданиям 1–12 записываются в виде числа, слова, последовательности букв или цифр. Ответ запишите в поле ответа в тексте работы, а затем перенесите в бланк ответов № 1.

Результатом выполнения каждого из заданий 13–15 является отдельный файл. Формат файла, его имя и каталог для сохранения Вам сообщат организаторы экзамена.

Все бланки заполняются яркими чёрными чернилами. Допускается использование гелевой или капиллярной ручки.

При выполнении заданий можно пользоваться черновиком. **Записи в черновике, а также в тексте контрольных измерительных материалов не учитываются при оценивании работы.**

Баллы, полученные Вами за выполненные задания, суммируются. Постарайтесь выполнить как можно больше заданий и набрать наибольшее количество баллов.

После завершения работы проверьте, чтобы ответ на каждое задание в бланке ответов № 1 был записан под правильным номером.

***Желаем успеха!***

Копирование не допускается. 2021 г.

## Часть 1

***Ответами к заданиям 1–10 являются число, слово, последовательность букв или цифр. Ответы укажите сначала в тексте работы, а затем перенесите в БЛАНК ОТВЕТОВ № 1 справа от номера соответствующего задания, начиная с первой клеточки, без пробелов, запятых и других дополнительных символов. Каждый символ пишите в отдельной клеточке в соответствии с приведёнными в бланке образцами.***

**1** В кодировке КОИ-8 каждый символ кодируется 8 битами.
Вова написал текст (в нём нет лишних пробелов):

«Лук, репа, горох, свёкла, морковь, кукуруза, картофель, топинамбур – овощи».

Ученик вычеркнул из списка название одного овоща. Заодно он вычеркнул ставшие лишними запятую и пробел – два пробела не должны идти подряд. При этом размер нового предложения в данной кодировке оказался на 11 байт меньше, чем размер исходного предложения. Напишите в ответе вычеркнутое название овоща.

Ответ: _____.

**2** Валя шифрует русские слова, записывая вместо каждой буквы её код. Коды букв даны в таблице.

| А | В | Д | О | Р | У |
|---|---|---|---|---|---|
| 01 | 011 | 100 | 111 | 010 | 001 |

Некоторые кодовые цепочки можно расшифровать несколькими способами. Например, 00101001 может означать не только УРА, но и УАУ.
Даны три кодовые цепочки:

0110001
0100110001
10011101001

Найдите среди них ту, которая имеет только одну расшифровку, и запишите в ответе расшифрованное слово.

Ответ: _____.

**3** Напишите наименьшее натуральное число $x$, для которого ЛОЖНО высказывание:
**НЕ** ($x > 2$) **ИЛИ** ($x = 4$).

Ответ: _____.

**4** Между населёнными пунктами A, B, C, D, E, F построены дороги, протяжённость которых (в километрах) приведена в таблице.

| | A | B | C | D | E | F |
|---|---|---|---|---|---|---|
| A | | 2 | | | | 15 |
| B | 2 | | 2 | 3 | 6 | |
| C | | 2 | | | 3 | |
| D | | 3 | | | 2 | |
| E | | 6 | 3 | 2 | | 6 |
| F | 15 | | | | 6 | |

Определите длину кратчайшего пути между пунктами A и F. Передвигаться можно только по дорогам, указанным в таблице. Каждый пункт можно посетить только один раз.

Ответ: _____.

**5** У исполнителя Вычислитель две команды, которым присвоены номера:

**1. прибавь 3**

**2. умножь на 2**

Первая из них увеличивает число на экране на 3, вторая удваивает его.

Составьте алгоритм получения **из числа 1 числа 25**, содержащий не более 5 команд. В ответе запишите только номера команд.

*(Например, 11221 – это алгоритм:*
*прибавь 3*
*прибавь 3*
*умножь на 2*
*умножь на 2*
*прибавь 3*
*который преобразует число 4 в 43.)*

Если таких алгоритмов более одного, то запишите любой из них.

Ответ: _____.



**6** Ниже приведена программа, записанная на пяти языках программирования.

**Алгоритмический язык**

```
алг
нач
цел s, t, A
ввод s
ввод t
ввод A
если s > A или t > 11
то вывод "YES"
иначе вывод "NO"
все
кон
```

**Паскаль**

```
var s, t, A: integer;
begin
readln(s);
readln(t);
readln(A);
if (s > A) or (t > 11)
  then writeln("YES")
  else writeln("NO")
end.
```

**Бейсик**

```
DIM s, t, A AS INTEGER
INPUT s
INPUT t
INPUT A
IF s > A OR t > 11 THEN
  PRINT "YES"
ELSE
  PRINT "NO"
ENDIF
```

**Python**

```
s = int(input())
t = int(input())
A = int(input())
if (s > A) or (t > 11):
    print("YES")
else:
    print("NO")
```

**C++**

```
#include <iostream>
using namespace std;

int main(){
   int s, t, A;
   cin >> s;
   cin >> t;
   cin >> A;
   if (s > A) or (t > 11)
     cout << "YES" << endl;
   else
     cout << "NO" << endl;
   return 0;
 }
```

Было проведено 9 запусков программы, при которых в качестве значений переменных $s$ и $t$ вводились следующие пары чисел:
(–9, 11); (2, 7); (5, 12); (2, –2); (7, –9); (12, 6); (9, –1); (7, 11); (11, –5).
Укажите наименьшее целое значение параметра $A$, при котором для указанных входных данных программа напечатает «YES» четыре раза.

Ответ: _____.

**7** Доступ к файлу **privet.txt**, находящемуся на сервере **txt.com**, осуществляется по протоколу **http**. Фрагменты адреса файла закодированы цифрами от 1 до 7. Запишите последовательность этих цифр, кодирующую адрес указанного файла в сети Интернет.

1) .txt
2) txt.
3) http
4) privet
5) /
6) ://
7) com

Ответ: | | | | | | | |

**8** В языке запросов поискового сервера для обозначения логической операции «ИЛИ» используется символ «|», а для логической операции «И» – символ «&». В таблице приведены запросы и количество найденных по ним страниц некоторого сегмента сети Интернет.

| **Запрос** | **Найдено страниц (в тысячах)** |
|---|---|
| *Хоккей & Россия* | 294 |
| *Хоккей & Россия & Канада* | 78 |
| *Хоккей & (Россия \| Канада)* | 452 |

Какое количество страниц (в тысячах) будет найдено по запросу *Хоккей & Канада*?
Считается, что все запросы выполнялись практически одновременно, так что набор страниц, содержащих искомые слова, не изменялся за время выполнения запросов.

Ответ: _____.

Копирование не допускается. 2021 г.

**9**

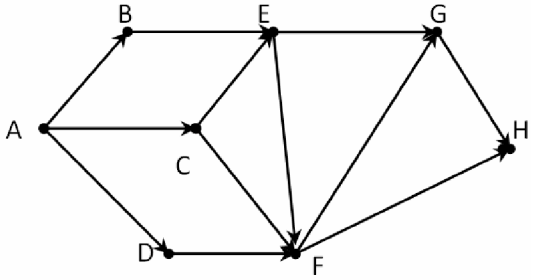

На рисунке – схема дорог, связывающих города A, B, C, D, E, F, G, H. По каждой дороге можно двигаться только в одном направлении, указанном стрелкой. Сколько существует различных путей из города A в город H?

Ответ: _____.

**10** Переведите число 120 из десятичной системы счисления в двоичную систему счисления. Сколько единиц содержит полученное число?
В ответе укажите одно число – количество единиц.

Ответ: _____.

## Часть 2

***Задания этой части (11–15) выполняются на компьютере. Ответами к заданиям 11, 12 являются слово или число, которые следует записать в БЛАНК ОТВЕТОВ № 1 справа от номера соответствующего задания, начиная с первой клеточки. Каждый символ пишите в отдельной клеточке в соответствии с приведёнными в бланке образцами.***
***Результатом выполнения заданий 13–15 является отдельный файл (для одного задания – один файл). Формат файла, его имя и каталог для сохранения Вам сообщат организаторы экзамена.***

**11** В одном из произведений И.А. Гончарова, текст которого приведён в подкаталоге каталога **Проза**, присутствует эпизод, в котором один из персонажей произносит фразу «Вся жизнь есть мысль и труд». С помощью поисковых средств операционной системы и текстового редактора определите имя этого персонажа. В ответе запишите только полное имя. Фамилию персонажа в ответе указывать не нужно.

Ответ: _____.

**12** Сколько файлов объёмом менее 100 Кб каждый содержится в подкаталогах каталога **DEMO-12**? В ответе укажите только число.

Ответ: _____.

***Не забудьте перенести все ответы на задания 1–12 в бланк ответов № 1 в соответствии с инструкцией по выполнению работы. Проверьте, чтобы каждый ответ был записан в строке с номером соответствующего задания.***



***Выберите ОДНО из предложенных ниже заданий: 13.1 или 13.2.***

**13.1**

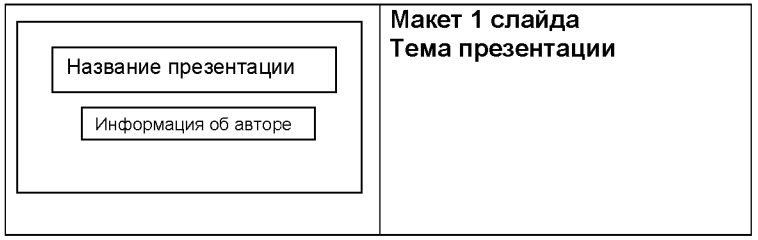

Используя информацию и иллюстративный материал, содержащийся в каталоге DEMO-13, создайте презентацию из трёх слайдов на тему «Шиншилла». В презентации должны содержаться краткие иллюстрированные сведения о внешнем виде, ареале обитания, образе жизни и рационе шиншилл. Все слайды должны быть выполнены в едином стиле, каждый слайд должен быть озаглавлен.
Презентацию сохраните в файле, имя которого Вам сообщат организаторы экзамена.

**Требования к оформлению работы**

1. Ровно три слайда без анимации. Параметры страницы (слайда): экран (16:9), ориентация альбомная.
2. Содержание, структура, форматирование шрифта и размещение изображений на слайдах:
   - первый слайд – титульный слайд с названием презентации, в подзаголовке титульного слайда в качестве информации об авторе презентации указывается идентификационный номер участника экзамена;
   - второй слайд – основная информация в соответствии с заданием, размещённая по образцу на рисунке макета слайда 2:
     - заголовок слайда;
     - два изображения;
     - два блока текста;
   - третий слайд – дополнительная информация по теме презентации, размещённая по образцу на рисунке макета слайда 3:
     - заголовок слайда;
     - три изображения;
     - три блока текста.

| | |
|---|---|
| 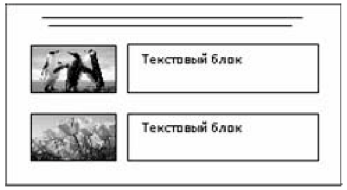  | **Макет 2 слайда**<br>**Основная информация по теме презентации** |
| 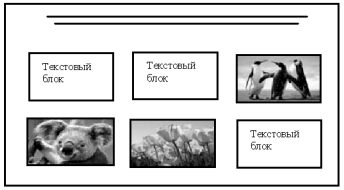  | **Макет 3 слайда**<br>**Дополнительная информация по теме презентации** |

В презентации должен использоваться единый тип шрифта.

Размер шрифта для названия презентации на титульном слайде – 40 пунктов, для подзаголовка на титульном слайде и заголовков слайдов – 24 пункта, для подзаголовков на втором и третьем слайдах и для основного текста – 20 пунктов.

Текст не должен перекрывать основные изображения и сливаться с фоном.

Копирование не допускается. 2021 г.

**13.2** Создайте в текстовом редакторе документ и напишите в нём следующий текст, точно воспроизведя всё оформление текста, имеющееся в образце.

Данный текст должен быть набран шрифтом размером 14 пунктов обычного начертания. Отступ первой строки первого абзаца основного текста – 1 см. Расстояние между строками текста не менее высоты одинарного, но не более полуторного междустрочного интервала. Основной текст выровнен по ширине; заголовок и текст в ячейках второго столбца таблицы – по центру. Текст в ячейках первого столбца таблицы выровнен по левому краю. В основном тексте и таблице есть слова, выделенные полужирным шрифтом и курсивом или подчёркиванием. Ширина таблицы меньше ширины основного текста. Таблица выровнена на странице по центру.

При этом допустимо, чтобы ширина Вашего текста отличалась от ширины текста в примере, поскольку ширина текста зависит от размеров страницы и полей. В этом случае разбиение текста на строки должно соответствовать стандартной ширине абзаца.

Интервал между текстом и таблицей не менее 12 пунктов, но не более 24 пунктов.

Текст сохраните в файле, имя которого Вам сообщат организаторы.

---

**КРЫЖОВЕННОЕ ВАРЕНЬЕ**

| ***Ингредиенты*** | ***Количество*** |
|---|---|
| Ягоды крыжовника | 1 кг |
| Сахар | 1,5 кг |
| Вода | 500 мл |
| Вишнёвые листья | 30 шт. |

Для варенья лучше взять недозрелые, зелёные ягоды *крыжовника*. Очищенные ягоды промыть и уложить в таз, перекладывая их вишнёвыми листьями. Залить крыжовник с листьями холодной водой и оставить на 5–6 часов. Приготовить сироп. Ягоды с листьями отбросить на дуршлаг и опустить в кипящий сироп. Варить 5 минут. Отсудить. Повторить процедуру 5-минутной варки 4–5 раз. Готовое варенье быстро охладить.

**14** В электронную таблицу занесли данные о тестировании людей разного возраста.

| | A | B | C | D | E |
|---|---|---|---|---|---|
| 1 | **номер участника** | **пол** | **возраст** | **тест 1** | **тест 2** |
| 2 | участник 1 | жен | 16 | 31 | 48 |
| 3 | участник 2 | муж | 25 | 14 | 40 |
| 4 | участник 3 | муж | 16 | 35 | 18 |
| 5 | участник 4 | муж | 73 | 9 | 24 |

В столбце A записан номер участника; в столбце B – пол; в столбце C – возраст; в столбце D – балл за тест 1; в столбце E – балл за тест 2.
Всего в электронную таблицу были занесены данные по 1000 участников.

Откройте файл с данной электронной таблицей (расположение файла вам сообщат организаторы экзамена). На основании данных, содержащихся в этой таблице, выполните задания.

1. Сколько участников тестирования женского пола в возрасте до 30 лет? Ответ на этот вопрос запишите в ячейку H2 таблицы.
2. Каков средний балл за тест 2 у участников, которые набрали за тест 1 более 30 баллов? Ответ на этот вопрос запишите в ячейку H3 таблицы с точностью не менее двух знаков после запятой.
3. Постройте круговую диаграмму, отображающую соотношение числа участников тестирования женского пола в возрасте до 30, от 30 до 50 включительно и старше 50 лет. Левый верхний угол диаграммы разместите вблизи ячейки G6. В поле диаграммы должны присутствовать легенда (обозначение, какой сектор диаграммы соответствует каким данным) и числовые значения данных, по которым построена диаграмма.

Полученную таблицу необходимо сохранить под именем, указанным организаторами экзамена.

Копирование не допускается. 2021 г.

***Выберите ОДНО из предложенных ниже заданий: 15.1 или 15.2.***

**15.1** Исполнитель Робот умеет перемещаться по лабиринту, начерченному на плоскости, разбитой на клетки. Между соседними (по сторонам) клетками может стоять стена, через которую Робот пройти не может.
У Робота есть девять команд. Четыре команды – это команды-приказы:

**вверх вниз влево вправо**

При выполнении любой из этих команд Робот перемещается на одну клетку соответственно: вверх ↑, вниз ↓, влево ←, вправо →. Если Робот получит команду передвижения сквозь стену, то он разрушится.
Также у Робота есть команда **закрасить**, при которой закрашивается клетка, в которой Робот находится в настоящий момент.

Ещё четыре команды – это команды проверки условий. Эти команды проверяют, свободен ли путь для Робота в каждом из четырёх возможных направлений:

**сверху свободно снизу свободно слева свободно справа свободно**

Эти команды можно использовать вместе с условием «**если**», имеющим следующий вид:
**если** *условие* **то**
*последовательность команд*
**все**
Здесь *условие* – одна из команд проверки условия.

*Последовательность команд* – это одна или несколько любых команд-приказов.

Например, для передвижения на одну клетку вправо, если справа нет стенки и закрашивания клетки, можно использовать такой алгоритм:
**если справа свободно то**
**вправо**
**закрасить**
**все**

В одном условии можно использовать несколько команд проверки условий, применяя логические связки **и**, **или**, **не**, например:
**если (справа свободно) и (не снизу свободно) то**
**вправо**
**все**

Для повторения последовательности команд можно использовать цикл «**пока**», имеющий следующий вид:
**нц пока** *условие*
*последовательность команд*
**кц**

Например, для движения вправо, пока это возможно, можно использовать следующий алгоритм:

**нц пока справа свободно**
**вправо**
**кц**

***Выполните задание.***

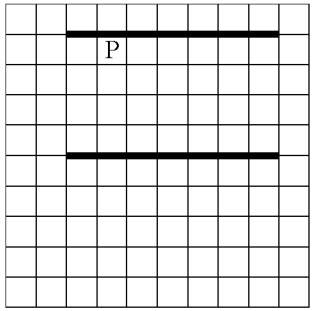

На бесконечном поле имеются две одинаковые горизонтальные параллельные стены, расположенные друг под другом и отстоящие друг от друга более чем на 1 клетку. Левые края стен находятся на одном уровне. **Длины стен неизвестны**. Робот находится в клетке, расположенной непосредственно под верхней стеной.

На рисунке указан один из возможных способов расположения стен и Робота (Робот обозначен буквой «Р»).

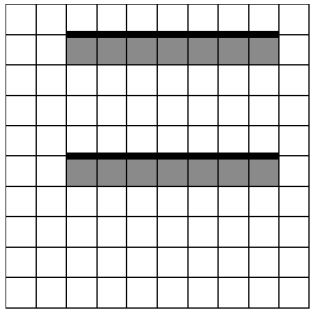

Напишите для Робота алгоритм, закрашивающий все клетки, расположенные ниже горизонтальных стен. Робот должен закрасить только клетки, удовлетворяющие данному условию. Например, для приведённого выше рисунка Робот должен закрасить следующие клетки (см. рисунок).

Конечное расположение Робота может быть произвольным. Алгоритм должен решать задачу для произвольного размера поля и любого допустимого расположения стен внутри прямоугольного поля. При исполнении алгоритма Робот не должен разрушиться.

Алгоритм может быть выполнен в среде формального исполнителя или записан в текстовом редакторе.

Сохраните алгоритм в формате программы Кумир или в текстовом файле. Название файла и каталог для сохранения Вам сообщат организаторы экзамена.

**15.2** Напишите программу, которая в последовательности натуральных чисел определяет максимальное число, кратное 4. Программа получает на вход количество чисел в последовательности, а затем сами числа. В последовательности всегда имеется число, кратное 4.

Количество чисел не превышает 1000. Введённые числа не превышают 30 000.

Программа должна вывести одно число – максимальное число, кратное 4.

**Пример работы программы:**

| Входные данные | Выходные данные |
|---|---|
| 3<br>8<br>16<br>11 | 16 |

Копирование не допускается. 2021 г.

**Номер дополнительного материала, используемого при проведении экзамена по ИНФОРМАТИКЕ**

| № КИМ | № дополнительного материала | № места участника *(заполняется вручную)* |
|---|---|---|
| | **783** | |

# НОМЕР КИМ

## Инструкция по выполнению работы

Работа состоит из двух частей, включающих в себя 15 заданий. Часть 1 содержит 10 заданий с кратким ответом; часть 2 содержит 5 заданий, которые необходимо выполнить на компьютере.

На выполнение работы по информатике отводится 2 часа 30 минут (150 минут). Вы можете самостоятельно определять время, которое отводите на выполнение заданий, но рекомендуемое время на выполнение заданий части 1 – 30 минут, на выполнение заданий части 2 – 2 часа (120 минут).

Ответы к заданиям 1–12 записываются в виде числа, слова, последовательности букв или цифр. Ответ запишите в поле ответа в тексте работы, а затем перенесите в бланк ответов № 1.

Результатом выполнения каждого из заданий 13–15 является отдельный файл. Формат файла, его имя и каталог для сохранения Вам сообщат организаторы экзамена.

Все бланки заполняются яркими чёрными чернилами. Допускается использование гелевой или капиллярной ручки.

При выполнении заданий можно пользоваться черновиком. **Записи в черновике, а также в тексте контрольных измерительных материалов не учитываются при оценивании работы.**

Баллы, полученные Вами за выполненные задания, суммируются. Постарайтесь выполнить как можно больше заданий и набрать наибольшее количество баллов.

После завершения работы проверьте, чтобы ответ на каждое задание в бланке ответов № 1 был записан под правильным номером.

***Желаем успеха!***

Копирование не допускается. 2021 г.

## Часть 1

***Ответами к заданиям 1–10 являются число, слово, последовательность букв или цифр. Ответы укажите сначала в тексте работы, а затем перенесите в БЛАНК ОТВЕТОВ № 1 справа от номера соответствующего задания, начиная с первой клеточки, без пробелов, запятых и других дополнительных символов. Каждый символ пишите в отдельной клеточке в соответствии с приведёнными в бланке образцами.***

**1** В кодировке КОИ-8 каждый символ кодируется 8 битами.
Вова написал текст (в нём нет лишних пробелов):

«Личи, гуава, дуриан, кумкват, тамаринд, мангустин, джаботикаба – экзотические фрукты».

Ученик вычеркнул из списка название одного фрукта. Заодно он вычеркнул ставшие лишними запятую и пробел – два пробела не должны идти подряд. При этом размер нового предложения в данной кодировке оказался на 8 байт меньше, чем размер исходного предложения. Напишите в ответе вычеркнутое название экзотического фрукта.

Ответ: _____.

**2** От разведчика была получена следующая шифрованная радиограмма, переданная с использованием азбуки Морзе.

– • – – • – – – • • • • – •

При передаче радиограммы было потеряно разбиение на буквы, но известно, что использовались только следующие буквы.

| Е | Н | О | З | Щ |
|---|---|---|---|---|
| • | – • | – – – | – – • • | – – • – |

Определите текст радиограммы. В ответе укажите буквы, которые встречаются в тексте радиограммы более одного раза.

Ответ: _____.

**3** Напишите количество натуральных чисел, для которых ИСТИННО высказывание:
**НЕ** (Число > 13) **И НЕ** (Число чётное).

Ответ: _____.

**4** Между населёнными пунктами A, B, C, D, E построены дороги, протяжённость которых приведена в таблице.

| | A | B | C | D | E |
|---|---|---|---|---|---|
| A | | 5 | 6 | 5 | 3 |
| B | 5 | | | 4 | |
| C | 6 | | | 2 | 2 |
| D | 5 | 4 | 2 | | 5 |
| E | 3 | | 2 | 5 | |

Определите длину кратчайшего пути между пунктами A и D, проходящего через пункт C. Передвигаться можно только по дорогам, указанным в таблице. Каждый пункт можно посетить только один раз.

Ответ: _____.

**5** У исполнителя Вычислитель две команды, которым присвоены номера:
**1. умножь на 4**
**2. вычти 1**
Первая из них увеличивает число на экране в 4 раза, вторая уменьшает его на 1.
Составьте алгоритм получения **из числа 2 числа 120**, содержащий не более 5 команд. В ответе запишите только номера команд.

*(Например, 11221 – это алгоритм:*
*умножь на 4*
*умножь на 4*
*вычти 1*
*вычти 1*
*умножь на 4,*
*который преобразует число 1 в 56.)*

Если таких алгоритмов более одного, то запишите любой из них.

Ответ: _____.



**6** Ниже приведена программа, записанная на пяти языках программирования.

**Алгоритмический язык**

```
алг
нач
цел s, t, A
ввод s
ввод t
ввод A
если s > A или t > 12
  то вывод "YES"
  иначе вывод "NO"
все
кон
```

**Паскаль**

```
var s, t, A: integer;
begin
 readln(s);
 readln(t);
 readln(A);
 if (s > A) or (t > 12)
  then
    writeln("YES")
  else
    writeln("NO")
end.
```

**Бейсик**

```
DIM s, t, A AS INTEGER
INPUT s
INPUT t
INPUT A
IF s > A OR t > 12 THEN
  PRINT "YES"
ELSE
  PRINT "NO"
ENDIF
```

**Python**

```
s = int(input())
t = int(input())
A = int(input())
if (s > A) or (t > 12):
    print("YES")
else:
    print("NO")
```

**C++**

```
#include <iostream>
using namespace std;

int main() {
   int s, t, A;
   cin >> s;
   cin >> t;
   cin >> A;
   if (s > A) or (t > 12)
     cout << "YES" << endl;
   else
     cout << "NO" << endl;
   return 0;
 }
```

Было проведено 9 запусков программы, при которых в качестве значений переменных $s$ и $t$ вводились следующие пары чисел:
(13, 2); (11, 12); (–12, 12); (2, –2); (–10, –10); (6, –5); (2, 8); (9, 10); (1, 13).
Укажите наибольшее целое значение параметра $A$, при котором для указанных входных данных программа напечатает «NO» пять раз.

Ответ: _____.

**7** Доступ к файлу **matem.html**, находящемуся на сервере **exam.ru**, осуществляется по протоколу **http**. В таблице фрагменты адреса файла закодированы цифрами от 1 до 7. Запишите последовательность этих цифр, кодирующую адрес указанного файла в сети Интернет.

1) .ru
2) .html
3) ://
4) exam
5) matem
6) http
7) /

Ответ: | | | | | | | |

**8** В языке запросов поискового сервера для обозначения логической операции «ИЛИ» используется символ «|», а для обозначения логической операции «И» – символ «&».
В таблице приведены запросы и количество найденных по ним страниц некоторого сегмента сети Интернет.

| **Запрос** | **Найдено страниц (в тысячах)** |
|---|---|
| *Пушкин & Лермонтов* | 295 |
| *Пушкин & Гоголь* | 310 |
| *Пушкин & (Лермонтов \| Гоголь)* | 510 |

Какое количество страниц (в тысячах) будет найдено по запросу
*Пушкин& Лермонтов & Гоголь*?
Считается, что все запросы выполнялись практически одновременно, так что набор страниц, содержащих все искомые слова, не изменялся за время выполнения запросов.

Ответ: _____.

**9**

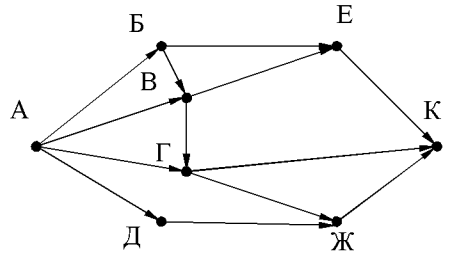

На рисунке – схема дорог, связывающих города А, Б, В, Г, Д, Е, Ж и К. По каждой дороге можно двигаться только в одном направлении, указанном стрелкой. Сколько существует различных путей из города А в город К?

Ответ: _____.

**10** Переведите число 204 из десятичной системы счисления в двоичную систему счисления.
В ответе укажите двоичное число. Основание системы счисления указывать не нужно.

Ответ: _____.

Копирование не допускается. 2021 г.

## Часть 2

***Задания этой части (11–15) выполняются на компьютере. Ответами к заданиям 11, 12 являются слово или число, которые следует записать в БЛАНК ОТВЕТОВ № 1 справа от номера соответствующего задания, начиная с первой клеточки. Каждый символ пишите в отдельной клеточке в соответствии с приведёнными в бланке образцами.***
***Результатом выполнения заданий 13–15 является отдельный файл (для одного задания – один файл). Формат файла, его имя и каталог для сохранения Вам сообщат организаторы экзамена.***

**11** В одном из произведений А.С. Пушкина, текст которого приведён в подкаталоге каталога **Проза**, есть персонаж Гаврила Ржевский. С помощью поисковых средств операционной системы и текстового редактора или браузера выясните отчество этого персонажа.

Ответ: _____.

**12** Сколько файлов с расширением txt, каждый объёмом от 5 Кб до 15 Кб включительно, содержится в подкаталогах каталога **DEMO-12**? В ответе укажите только число.

Ответ: _____.

***Не забудьте перенести все ответы на задания 1–12 в бланк ответов № 1 в соответствии с инструкцией по выполнению работы. Проверьте, чтобы каждый ответ был записан в строке с номером соответствующего задания.***



***Выберите ОДНО из предложенных ниже заданий: 13.1 или 13.2.***

**13.1** Используя информацию и иллюстративный материал, содержащийся в каталоге ЗАДАНИЕ 13, создайте презентацию из **трёх** слайдов на тему «Инжир». В презентации должны содержаться краткие иллюстрированные сведения о растении и пример его использования в кулинарии. Все слайды должны быть выполнены в едином стиле, каждый слайд должен быть озаглавлен.
Презентацию сохраните в файле, имя которого Вам сообщат организаторы экзамена.

**Требования к оформлению презентации**

1. Ровно три слайда без анимации. Параметры страницы (слайда): экран (16:9), ориентация альбомная.
2. Содержание, структура, форматирование шрифта и размещение изображений на слайдах:
   - первый слайд – титульный слайд с названием презентации, в подзаголовке титульного слайда в качестве информации об авторе презентации указывается идентификационный номер участника экзамена;
   - второй слайд – основная информация в соответствии с заданием, размещённая по образцу на рисунке макета слайда 2:
     - заголовок слайда;
     - два блока текста;
     - два изображения;
   - третий слайд – дополнительная информация по теме презентации, размещённая по образцу на рисунке макета слайда 3:
     - заголовок слайда;
     - три изображения;
     - три блока текста.

На макетах слайдов существенным является наличие всех объектов, их взаимное расположение. Выравнивание объектов, ориентация изображений выполняются произвольно в соответствии с замыслом автора работы и служат наилучшему раскрытию темы.

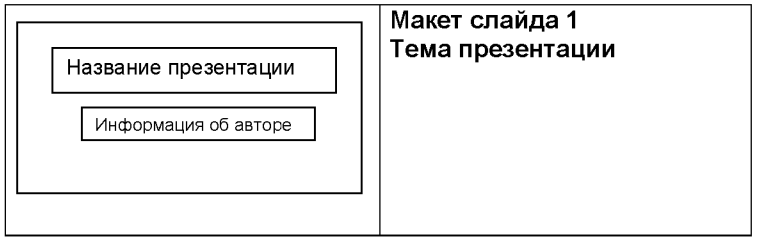

| | |
|---|---|
| 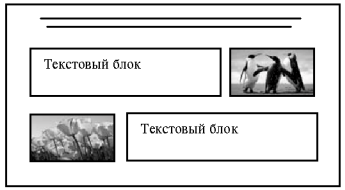 | **Макет слайда 2**<br>**Основная информация по теме презентации** |
| 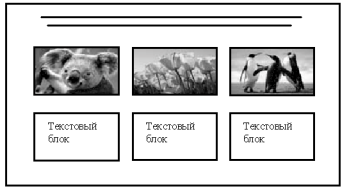 | **Макет слайда 3**<br>**Дополнительная информация по теме презентации** |

В презентации должен использоваться единый тип шрифта.
Размер шрифта: для названия презентации на титульном слайде – 40 пунктов; для подзаголовка на титульном слайде и заголовков слайдов – 24 пункта; для подзаголовков на слайдах 2 и 3 и для основного текста – 20 пунктов.
Текст не должен перекрывать основные изображения или сливаться с фоном.

**13.2** Создайте в текстовом редакторе документ и напишите в нём следующий текст, точно воспроизведя всё оформление текста, имеющееся в образце.
Данный текст должен быть набран шрифтом размером 14 пунктов обычного начертания. Отступ первой строки первого абзаца основного текста – 1 см. Расстояние между строками текста не менее высоты одинарного, но не более полуторного междустрочного интервала. Основной текст выровнен по ширине; заголовок и текст в ячейках второго столбца таблицы – по центру. Текст в ячейках первого столбца таблицы выровнен по левому краю. В основном тексте и таблице есть слова, выделенные полужирным шрифтом и курсивом или подчёркиванием. Ширина таблицы меньше ширины основного текста. Таблица выровнена на странице по центру.
При этом допустимо, чтобы ширина Вашего текста отличалась от ширины текста в примере, поскольку ширина текста зависит от размеров страницы и полей. В этом случае разбиение текста на строки должно соответствовать стандартной ширине абзаца.
Интервал между текстом и таблицей не менее 12 пунктов, но не более 24 пунктов.
Текст сохраните в файле, имя которого Вам сообщат организаторы.

---

**<u>ЩЕРБЕТ ИЗ БАРБАРИСА</u>**

| ***Ингредиенты*** | ***Количество*** |
|---|---|
| Розовый настой | 1 ч. л. |
| Вода | 250 мл |
| Сок барбариса | 100 мл |
| Сахар | 100 г |

В кастрюлю налить воду, высыпать сахар, на сильном огне довести до кипения. Получившийся сироп остудить до 40 ºС, влить в него барбарисовый сок и розовый настой. После поставить эту массу в холодильник, охладить до 8 ºС. Щербет готов!

*Из ягод варят варенье, добавляют в напитки, делают щербет, пастилу, конфеты и даже квас.*

Копирование не допускается. 2021 г.

**14** В электронную таблицу занесли данные о тестировании людей разного возраста.

| | A | B | C | D | E |
|---|---|---|---|---|---|
| 1 | **номер участника** | **пол** | **возраст** | **тест 1** | **тест 2** |
| 2 | участник 1 | жен | 16 | 31 | 48 |
| 3 | участник 2 | муж | 25 | 14 | 40 |
| 4 | участник 3 | муж | 16 | 35 | 18 |
| 5 | участник 4 | муж | 73 | 9 | 24 |

В столбце A записан номер участника; в столбце B – пол; в столбце C – возраст; в столбце D – балл за тест 1; в столбце E – балл за тест 2.
Всего в электронную таблицу были занесены данные по 1000 участников.

Откройте файл с данной электронной таблицей (расположение файла вам сообщат организаторы экзамена). На основании данных, содержащихся в этой таблице, выполните задания.

1. Сколько участников тестирования мужского пола в возрасте до 35 лет? Ответ на этот вопрос запишите в ячейку H2 таблицы.
2. Каков средний балл за тест 1 у участников, которые набрали за тест 2 более 20 баллов? Ответ на этот вопрос запишите в ячейку H3 таблицы с точностью не менее двух знаков после запятой.
3. Постройте круговую диаграмму, отображающую соотношение числа участников тестирования мужского пола в возрасте до 35, от 35 до 50 включительно и старше 50 лет. Левый верхний угол диаграммы разместите вблизи ячейки G6. В поле диаграммы должны присутствовать легенда (обозначение, какой сектор диаграммы соответствует каким данным) и числовые значения данных, по которым построена диаграмма.

Полученную таблицу необходимо сохранить под именем, указанным организаторами экзамена.

Копирование не допускается. 2021 г.

***Выберите ОДНО из предложенных ниже заданий: 15.1 или 15.2.***

**15.1** Исполнитель Робот умеет перемещаться по лабиринту, начерченному на плоскости, разбитой на клетки. Между соседними (по сторонам) клетками может стоять стена, через которую Робот пройти не может.
У Робота есть девять команд. Четыре команды – это команды-приказы:

**вверх** **вниз** **влево** **вправо**

При выполнении любой из этих команд Робот перемещается на одну клетку соответственно: вверх ↑, вниз ↓, влево ←, вправо →. Если Робот получит команду передвижения через стену, то он разрушится.
Ещё четыре команды – это команды проверки условий. Эти команды проверяют, свободен ли путь для Робота в каждом из четырёх возможных направлений:

**сверху свободно** **снизу свободно** **слева свободно** **справа свободно**

Эти команды можно использовать вместе с условием **«если»**, имеющим следующий вид:
**если** *условие* **то**
*последовательность команд*
**все**
Здесь *условие* – одна из команд проверки условия.
*Последовательность команд* – это одна или несколько любых команд - приказов.
Например, для передвижения на одну клетку вправо, если справа нет стенки, можно использовать такой алгоритм:
**если справа свободно то**
**вправо**
**все**
В одном условии можно использовать несколько команд проверки условий, применяя логические связки **и**, **или**, **не**, например:
**если (справа свободно) и (не снизу свободно) то**
**вправо**
**все**
Для повторения последовательности команд можно использовать цикл «**пока**», имеющий следующий вид:
**нц пока** *условие*
*последовательность команд*
**кц**

Например, для движения вправо, пока это возможно, можно использовать следующий алгоритм:
**нц пока справа свободно**
**вправо**
**кц**

Также у Робота есть команда **закрасить**, при которой закрашивается клетка, в которой Робот находится в настоящий момент.

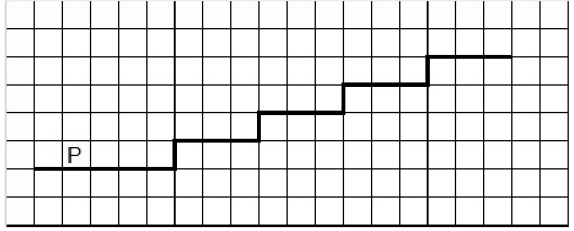

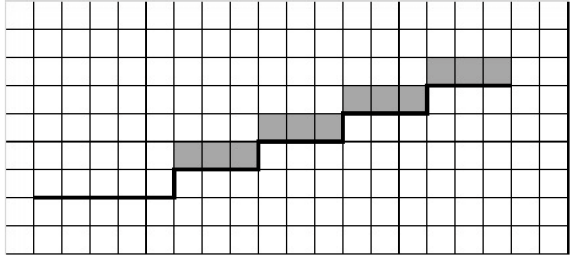

***Выполните задание.***

На бесконечном поле имеется горизонтальная стена, бесконечно продолжающаяся влево и заканчивающаяся лестницей, которая поднимается слева направо. Высота каждой ступени – одна клетка, ширина – три клетки.
Робот находится на горизонтальной стене, левее лестницы.
На рисунке указан один из возможных способов расположения лестницы и Робота (Робот обозначен буквой «Р»).

Напишите для Робота алгоритм, закрашивающий все клетки, расположенные непосредственно над ступенями лестницы. Требуется закрасить только клетки, удовлетворяющие данному условию. Например, для приведённого выше рисунка Робот должен закрасить следующие клетки (см. рисунок):

Конечное расположение Робота может быть произвольным. Алгоритм должен решать задачу для произвольного размера поля и любого количества ступеней.
При исполнении алгоритма Робот не должен разрушиться, выполнение алгоритма должно завершиться.
Алгоритм может быть выполнен в среде формального исполнителя или записан в текстовом редакторе.
Сохраните алгоритм в формате программы Кумир или в текстовом файле. Название файла и каталог для сохранения Вам сообщат организаторы экзамена.



**15.2** Напишите программу, которая в последовательности натуральных чисел определяет сумму чисел, оканчивающихся на 8. Программа получает на вход количество чисел в последовательности, а затем сами числа. В последовательности всегда имеется число, оканчивающееся на 8.
Количество чисел не превышает 100. Введённые числа по модулю не превышают 300.
Программа должна вывести одно число: сумму чисел, оканчивающихся на 8.

**Пример работы программы:**

| Входные данные | Выходные данные |
|---|---|
| 3<br>18<br>28<br>24 | 46 |

**Номер дополнительного материала, используемого при проведении экзамена по ИНФОРМАТИКЕ**

| № КИМ | № дополнительного материала | № места участника *(заполняется вручную)* |
|---|---|---|
| | **782** | |

# НОМЕР КИМ

## Инструкция по выполнению работы

Работа состоит из двух частей, включающих в себя 15 заданий. Часть 1 содержит 10 заданий с кратким ответом; часть 2 содержит 5 заданий, которые необходимо выполнить на компьютере.

На выполнение работы по информатике отводится 2 часа 30 минут (150 минут). Вы можете самостоятельно определять время, которое отводите на выполнение заданий, но рекомендуемое время на выполнение заданий части 1 – 30 минут, на выполнение заданий части 2 – 2 часа (120 минут).

Ответы к заданиям 1–12 записываются в виде числа, слова, последовательности букв или цифр. Ответ запишите в поле ответа в тексте работы, а затем перенесите в бланк ответов № 1.

Результатом выполнения каждого из заданий 13–15 является отдельный файл. Формат файла, его имя и каталог для сохранения Вам сообщат организаторы экзамена.

Все бланки заполняются яркими чёрными чернилами. Допускается использование гелевой или капиллярной ручки.

При выполнении заданий можно пользоваться черновиком. **Записи в черновике, а также в тексте контрольных измерительных материалов не учитываются при оценивании работы.**

Баллы, полученные Вами за выполненные задания, суммируются. Постарайтесь выполнить как можно больше заданий и набрать наибольшее количество баллов.

После завершения работы проверьте, чтобы ответ на каждое задание в бланке ответов № 1 был записан под правильным номером.

***Желаем успеха!***

Копирование не допускается. 2021 г.

## Часть 1

***Ответами к заданиям 1–10 являются число, слово, последовательность букв или цифр. Ответы укажите сначала в тексте работы, а затем перенесите в БЛАНК ОТВЕТОВ № 1 справа от номера соответствующего задания, начиная с первой клеточки, без пробелов, запятых и других дополнительных символов. Каждый символ пишите в отдельной клеточке в соответствии с приведёнными в бланке образцами.***

**1** В одной из кодировок Unicode каждый символ кодируется 16 битами.
Вова написал текст (в нём нет лишних пробелов):

«Бор, азот, гелий, натрий, водород, кислород, рентгений, менделевий, резерфордий – химические элементы».

Ученик вычеркнул из списка название одного химического элемента. Заодно он вычеркнул ставшие лишними запятую и пробел – два пробела не должны идти подряд.
При этом размер нового предложения в данной кодировке оказался на 20 байт меньше, чем размер исходного предложения. Напишите в ответе вычеркнутое название элемента.

Ответ: _____.

**2** От разведчика была получена следующая шифрованная радиограмма, переданная с использованием азбуки Морзе.

– • • • – • • – – • • – • – –

При передаче радиограммы было потеряно разбиение на буквы, но известно, что использовались только следующие буквы.

| А | Д | Л | Т | Ж |
|---|---|---|---|---|
| • – | – • • | • – • • | – | • • • – |

Определите текст радиограммы. В ответе укажите буквы, которые встречаются в тексте радиограммы более одного раза.

Ответ: _____.

**3** Определите количество натуральных двузначных чисел $x$, для которых **ложно** логическое выражение:
**НЕ** ($x$ чётное) **И НЕ** ($x > 39$).

Ответ: _____.

**4** Между населёнными пунктами A, B, C, D, E построены дороги, протяжённость которых (в километрах) приведена в таблице.

| | A | B | C | D | E |
|---|---|---|---|---|---|
| A | | 4 | | | 2 |
| B | 4 | | 1 | 4 | 1 |
| C | | 1 | | 2 | |
| D | | 4 | 2 | | 5 |
| E | 2 | 1 | | 5 | |

Определите длину кратчайшего пути между пунктами A и D. Передвигаться можно только по дорогам, протяжённость которых указана в таблице. Каждый пункт можно посетить только один раз.

Ответ: _____.

**5** У исполнителя Квадратор две команды, которым присвоены номера:

**1. возведи в квадрат**

**2. вычти 2**

Первая из них возводит число на экране во вторую степень, вторая вычитает из числа 2.

Составьте алгоритм получения **из числа 7 числа 79**, содержащий не более 5 команд. В ответе запишите только номера команд.

*(Например, 21221 – это алгоритм:*
*вычти 2*
*возведи в квадрат*
*вычти 2*
*вычти 2*
*возведи в квадрат,*
*который преобразует число 6 в 144.)*

Если таких алгоритмов более одного, то запишите любой из них.

Ответ: _____.



**6** Ниже приведена программа, записанная на пяти языках программирования.

**Алгоритмический язык**

```
алг
нач
цел s, t, A
ввод s
ввод t
ввод A
если s > 10 или t > A
то вывод "YES"
иначе вывод "NO"
все
кон
```

**Паскаль**

```
var s, t, A: integer;
begin
readln(s);
readln(t);
readln(A);
if (s > 10) or (t > A)
  then writeln("YES")
  else writeln("NO")
end.
```

**Бейсик**

```
DIM s, t, A AS INTEGER
INPUT s
INPUT t
INPUT A
IF s > 10 OR t > A THEN
  PRINT "YES"
ELSE
  PRINT "NO"
ENDIF
```

**Python**

```
s = int(input())
t = int(input())
A = int(input())
if (s > 10) or (t > A):
    print("YES")
else:
    print("NO")
```

**C++**

```
#include <iostream>
using namespace std;

int main(){
   int s, t, A;
   cin >> s;
   cin >> t;
   cin >> A;
   if (s > 10) or (t > A)
     cout << "YES" << endl;
   else
     cout << "NO" << endl;
   return 0;
 }
```

Было проведено 9 запусков программы, при которых в качестве значений переменных *s* и *t* вводились следующие пары чисел:
(1, 2); (11, 2); (1, 12); (11, 12); (–11, –12); (–11, 12); (–12, 11); (10, 10); (10, 5).
Укажите количество целых значений параметра *A*, при которых для указанных входных данных программа напечатает «YES» шесть раз.

Ответ: _____.

**7** Доступ к файлу **cat.pptx**, находящемуся на сервере **presentation.edu**, осуществляется по протоколу **ftp**. Фрагменты адреса файла закодированы цифрами от 1 до 7. Запишите последовательность этих цифр, кодирующую адрес указанного файла в сети Интернет.

1) /
2) ://
3) .pptx
4) cat
5) presentation
6) ftp
7) .edu

Ответ: | | | | | | | |

**8** В языке запросов поискового сервера для обозначения логической операции «ИЛИ» используется символ «|», а для логической операции «И» – символ «&». В таблице приведены запросы и количество найденных по ним страниц некоторого сегмента сети Интернет.

| **Запрос** | **Найдено страниц (в тысячах)** |
|---|---|
| *Грибы & Охота* | 119 |
| *Грибы & Рыбалка* | 257 |
| *Грибы & (Охота \| Рыбалка)* | 324 |

Какое количество страниц (в тысячах) будет найдено по запросу *Грибы & Рыбалка & Охота*?
Считается, что все запросы выполнялись практически одновременно, так что набор страниц, содержащих искомые слова, не изменялся за время выполнения запросов.

Ответ: _____.

**9**

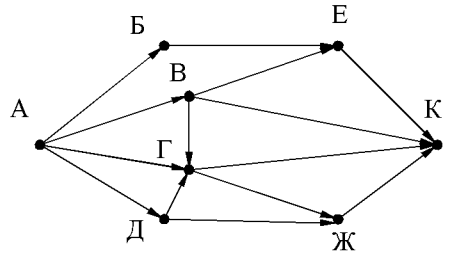

На рисунке – схема дорог, связывающих города А, Б, В, Г, Д, Е, Ж и К. По каждой дороге можно двигаться только в одном направлении, указанном стрелкой. Сколько существует различных путей из города А в город К?

Ответ: _____.

**10** Переведите число 10101001 из двоичной системы счисления в десятичную систему счисления. В ответ напишите полученное число.

Ответ: _____.

Копирование не допускается. 2021 г.

## Часть 2

***Задания этой части (11–15) выполняются на компьютере. Ответами к заданиям 11, 12 являются слово или число, которые следует записать в БЛАНК ОТВЕТОВ № 1 справа от номера соответствующего задания, начиная с первой клеточки. Каждый символ пишите в отдельной клеточке в соответствии с приведёнными в бланке образцами.***
***Результатом выполнения заданий 13–15 является отдельный файл (для одного задания – один файл). Формат файла, его имя и каталог для сохранения Вам сообщат организаторы экзамена.***

**11** В одном из произведений Ф.М. Достоевского, текст которого приведён в подкаталоге каталога **Проза**, есть герой с фамилией Гаганов. С помощью поисковых средств операционной системы и текстового редактора или браузера выясните имя этого героя.

Ответ: _____.

**12** Сколько файлов с расширением .pdf содержится в подкаталогах каталога **Поэзия**? В ответе укажите только число.

Ответ: _____.

***Не забудьте перенести все ответы на задания 1–12 в бланк ответов № 1 в соответствии с инструкцией по выполнению работы. Проверьте, чтобы каждый ответ был записан в строке с номером соответствующего задания.***



***Выберите ОДНО из предложенных ниже заданий: 13.1 или 13.2.***

**13.1** Используя информацию и иллюстративный материал, содержащийся в каталоге DEMO-13, создайте презентацию из трёх слайдов на тему «Ягуар». В презентации должны содержаться краткие иллюстрированные сведения о внешнем виде, ареале обитания, образе жизни и рационе ягуаров. Все слайды должны быть выполнены в едином стиле, каждый слайд должен быть озаглавлен.
Презентацию сохраните в файле, имя которого Вам сообщат организаторы экзамена.

**Требования к оформлению работы**

1. Ровно три слайда без анимации. Параметры страницы (слайда): экран (16:9), ориентация альбомная.
2. Содержание, структура, форматирование шрифта и размещение изображений на слайдах:
   - первый слайд – титульный слайд с названием презентации, в подзаголовке титульного слайда в качестве информации об авторе презентации указывается идентификационный номер участника экзамена;
   - второй слайд – основная информация в соответствии с заданием, размещённая по образцу на рисунке макета слайда 2:
     - заголовок слайда;
     - два изображения;
     - два блока текста;
   - третий слайд – дополнительная информация по теме презентации, размещённая по образцу на рисунке макета слайда 3:
     - заголовок слайда;
     - три изображения;
     - три блока текста.

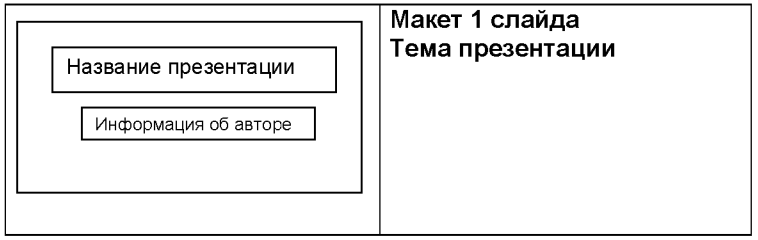

| | |
|---|---|
| 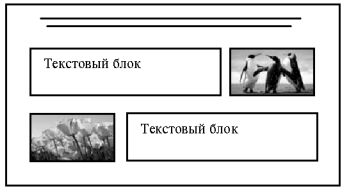 | **Макет 2 слайда**<br>**Основная информация по теме презентации** |
| 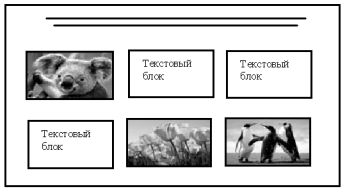 | **Макет 3 слайда**<br>**Дополнительная информация по теме презентации** |

В презентации должен использоваться единый тип шрифта.

Размер шрифта для названия презентации на титульном слайде – 40 пунктов, для подзаголовка на титульном слайде и заголовков слайдов – 24 пункта, для подзаголовков на втором и третьем слайдах и для основного текста – 20 пунктов.

Текст не должен перекрывать основные изображения и сливаться с фоном.

**13.2** Создайте в текстовом редакторе документ и напишите в нём следующий текст, точно воспроизведя всё оформление текста, имеющееся в образце.
Данный текст должен быть набран шрифтом размером 14 пунктов обычного начертания. Отступ первой строки первого абзаца основного текста – 1 см. Расстояние между строками текста не менее высоты одинарного, но не более полуторного межстрочного интервала. Основной текст выровнен по ширине, заголовок и текст в ячейках второго столбца таблицы – по центру, текст в ячейках первого столбца таблицы выровнен по левому краю. В ячейках таблицы использовано выравнивание по центру по вертикали. В основном тексте и в таблице есть слова, выделенные полужирным шрифтом и курсивом. Ширина таблицы меньше ширины основного текста. Таблица выровнена на странице по центру.
При этом допустимо, чтобы ширина Вашего текста отличалась от ширины текста в примере, поскольку ширина текста зависит от размера страницы и полей. В этом случае разбиение текста на строки должно соответствовать стандартной ширине абзаца.
Интервал между текстом и таблицей не менее 12 пунктов, но не более 24 пунктов.
Текст сохраните в файле, имя которого Вам сообщат организаторы.

---

**Тульская область** – субъект Российской Федерации, входит в состав Центрального федерального округа. Область расположена в центре *Восточно-Европейской (Русской) равнины* и занимает северо-восточную часть *Среднерусской возвышенности* (высоты до 293 м), в пределах степной и лесостепной зон. Протяжённость территории области с севера на юг – 200 км, с запада на восток – 190 км.

| **Тульская область** | |
|---|---|
| Административный центр | Тула |
| Общая площадь | 25 679 км$^2$ |
| Население | 1553 тыс. человек |
| Плотность населения | 61,0 человек/км$^2$ |

Копирование не допускается. 2021 г.

**14** В электронную таблицу занесли данные о калорийности продуктов. Ниже приведены первые пять строк таблицы.

| | A | B | C | D | E |
|---|---|---|---|---|---|
| 1 | Продукт | Жиры, г | Белки, г | Углеводы, г | Калорийность, Ккал |
| 2 | Арахис | 45,2 | 26,3 | 9,9 | 552 |
| 3 | Арахис жареный | 52,0 | 26,0 | 13,4 | 626 |
| 4 | Горох отварной | 0,8 | 10,5 | 20,4 | 130 |
| 5 | Горошек зелёный | 0,2 | 5,0 | 8,3 | 55 |

В столбце A записан продукт; в столбце B – содержание в нём жиров; в столбце C – содержание белков; в столбце D – содержание углеводов; в столбце E – калорийность этого продукта.
Всего в электронную таблицу были занесены данные по 1000 продуктов.

***Выполните задание.***
Откройте файл с данной электронной таблицей (расположение файла Вам сообщат организаторы экзамена). На основании данных, содержащихся в этой таблице, ответьте на два вопроса.

1. Сколько продуктов в таблице содержат меньше 25 г жиров и меньше 25 г белков? Запишите количество этих продуктов в ячейку H2 таблицы.
2. Какова средняя калорийность продуктов с содержанием углеводов более 50 г? Ответ на этот вопрос запишите в ячейку H3 таблицы с точностью не менее двух знаков после запятой.
3. Постройте круговую диаграмму, отображающую соотношение суммарного количества жиров, белков и углеводов во второй сотне продуктов (номера 102–201). Левый верхний угол диаграммы разместите вблизи ячейки G6. В поле диаграммы должны присутствовать легенда (обозначение, какой сектор диаграммы соответствует каким данным) и числовые значения данных, по которым построена диаграмма.

Полученную таблицу необходимо сохранить под именем, указанным организаторами экзамена.



***Выберите ОДНО из предложенных ниже заданий: 15.1 или 15.2.***

**15.1** Исполнитель Робот умеет перемещаться по лабиринту, начерченному на плоскости, разбитой на клетки. Между соседними (по сторонам) клетками может стоять стена, через которую Робот пройти не может.
У Робота есть девять команд. Четыре команды – это команды-приказы:

**вверх вниз влево вправо**

При выполнении любой из этих команд Робот перемещается на одну клетку соответственно: вверх ↑, вниз ↓, влево ←, вправо →. Если Робот получит команду передвижения сквозь стену, то он разрушится.
Также у Робота есть команда **закрасить**, при которой закрашивается клетка, в которой Робот находится в настоящий момент.
Ещё четыре команды – это команды проверки условий. Эти команды проверяют, свободен ли путь для Робота в каждом из четырёх возможных направлений:

**сверху свободно снизу свободно слева свободно справа свободно**

Эти команды можно использовать вместе с условием «**если**», имеющим следующий вид:
**если** *условие* **то**
*последовательность команд*
**все**
Здесь *условие* – одна из команд проверки условия.
*Последовательность команд* – это одна или несколько любых команд-приказов.
Например, для передвижения на одну клетку вправо, если справа нет стенки, и закрашивания клетки можно использовать такой алгоритм:
**если справа свободно то**
**вправо**
**закрасить**
**все**
В одном условии можно использовать несколько команд проверки условий, применяя логические связки **и**, **или**, **не**, например:
**если (справа свободно) и (не снизу свободно) то**
**вправо**
**все**
Для повторения последовательности команд можно использовать цикл «**пока**», имеющий следующий вид:
**нц пока** *условие*
*последовательность команд*
**кц**

Например, для движения вправо, пока это возможно, можно использовать следующий алгоритм:

**нц пока справа свободно**
**вправо**
**кц**

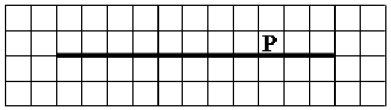

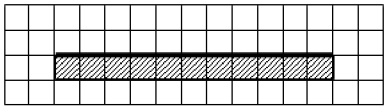

***Выполните задание.***

На бесконечном поле имеется длинная горизонтальная стена. Длина стены неизвестна. Робот находится в одной из клеток непосредственно сверху от стены. Одно из возможных положений Робота приведено на рисунке (Робот обозначен буквой «Р»):

Напишите алгоритм для Робота, закрашивающий все клетки, расположенные ниже стены и прилегающие к ней. Робот должен закрасить только клетки, удовлетворяющие условию. Например, для приведенного выше рисунка Робот должен закрасить следующие клетки:

Конечное расположение Робота может быть произвольным. Алгоритм должен решать задачу для произвольного размера поля и любого допустимого расположения стен внутри прямоугольного поля. При исполнении алгоритма Робот не должен разрушиться.

Алгоритм может быть выполнен в среде формального исполнителя или записан в текстовом редакторе.

Сохраните алгоритм в формате программы Кумир или в текстовом файле. Название файла и каталог для сохранения Вам сообщат организаторы экзамена.

**15.2** Напишите программу, которая в последовательности натуральных чисел определяет количество таких чисел, которые кратны 4 и оканчиваются на 2. Программа получает на вход натуральные числа, количество введённых чисел неизвестно, последовательность чисел заканчивается числом 0 (0 – признак окончания ввода, не входит в последовательность).

Количество чисел не превышает 1000. Введённые числа не превышают 30 000.

Программа должна вывести одно число: количество чисел, кратных 4 и оканчивающихся на 2.

**Пример работы программы:**

| Входные данные | Выходные данные |
|---|---|
| 12<br>140<br>22<br>0 | 1 |

Копирование не допускается. 2021 г.

**Номер дополнительного материала, используемого при проведении экзамена по ИНФОРМАТИКЕ**

| № КИМ | № дополнительного материала | № места участника *(заполняется вручную)* |
|---|---|---|
| | **781** | |